Загадки, логические задачи, головоломки

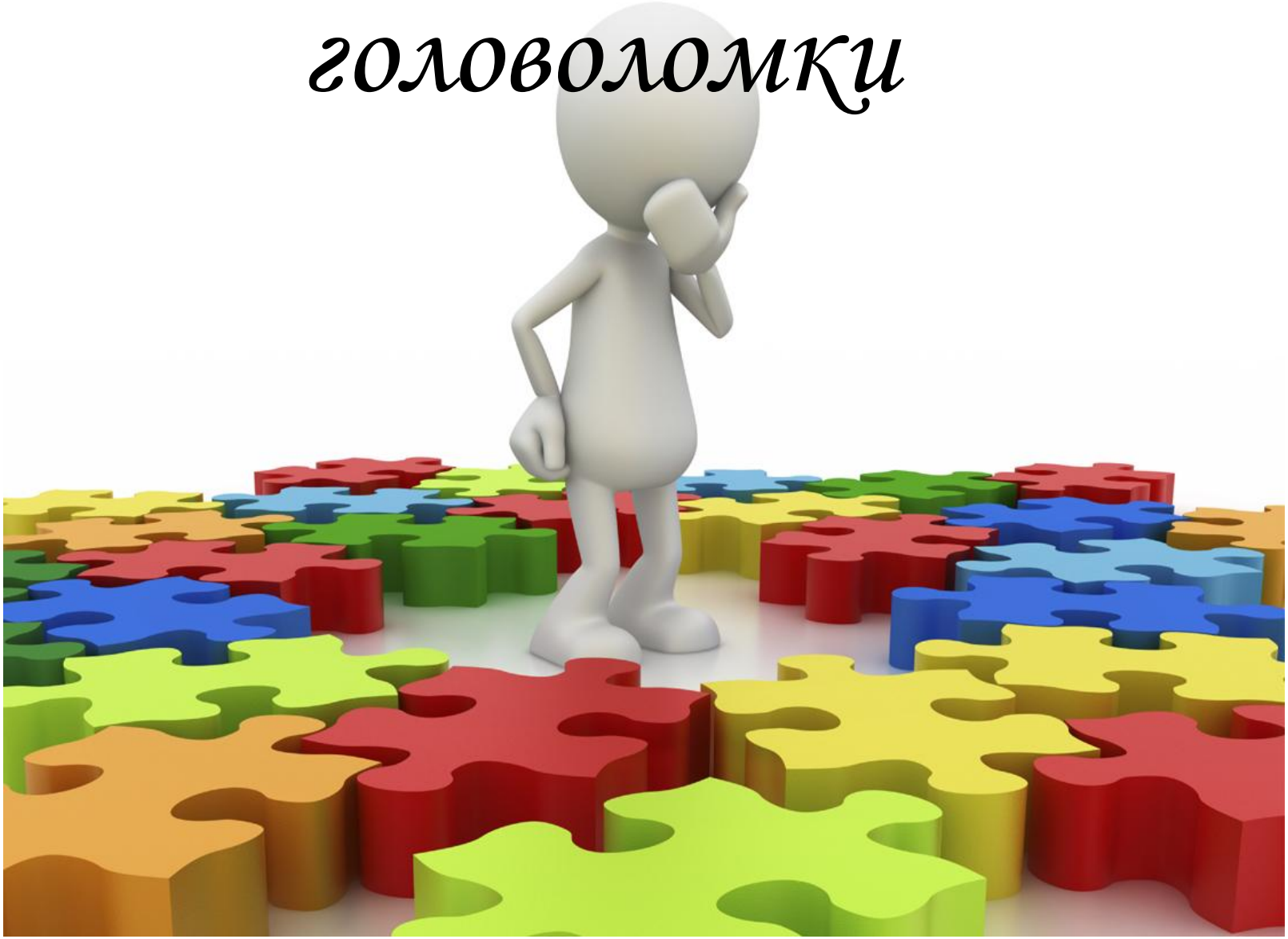

Педагог-психолог
Дебой О.В.

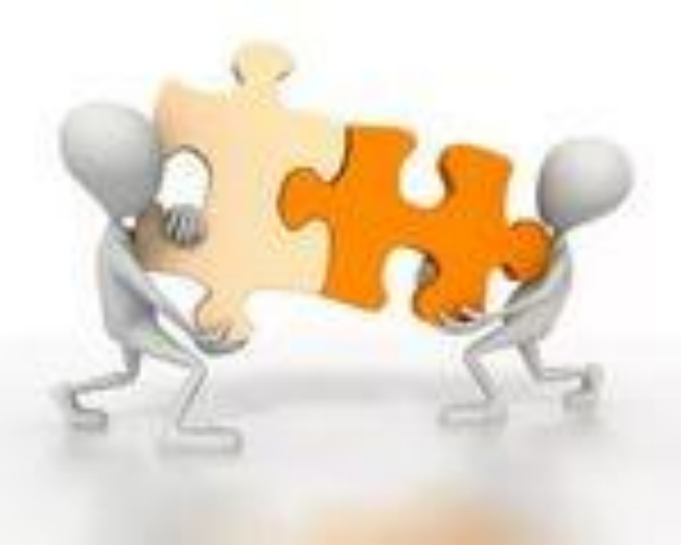

Что не может войти даже в самую большую кастрюлю?

Ее крышка

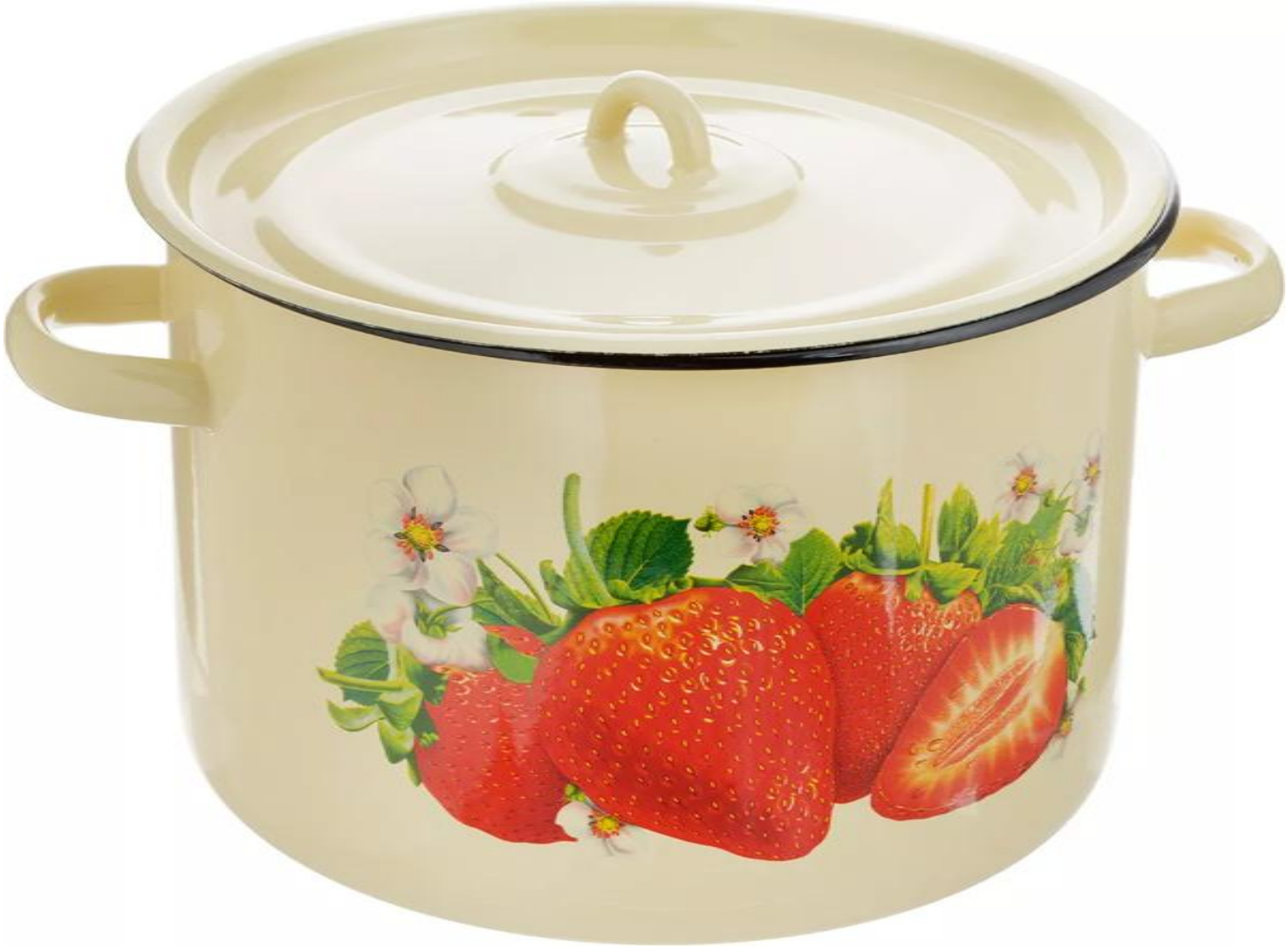

Чем оканчиваются день и ночь?

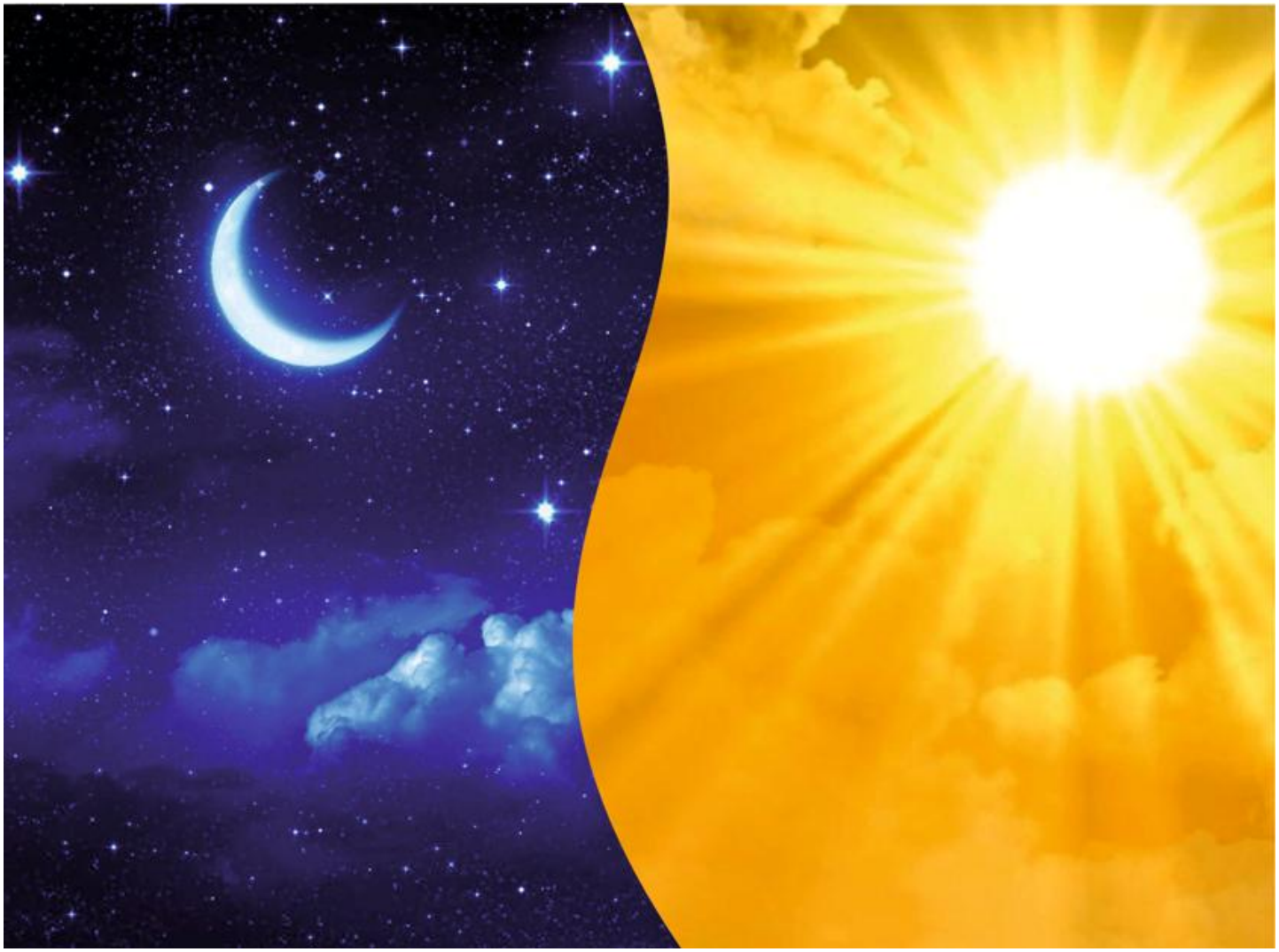

Мягким знаком

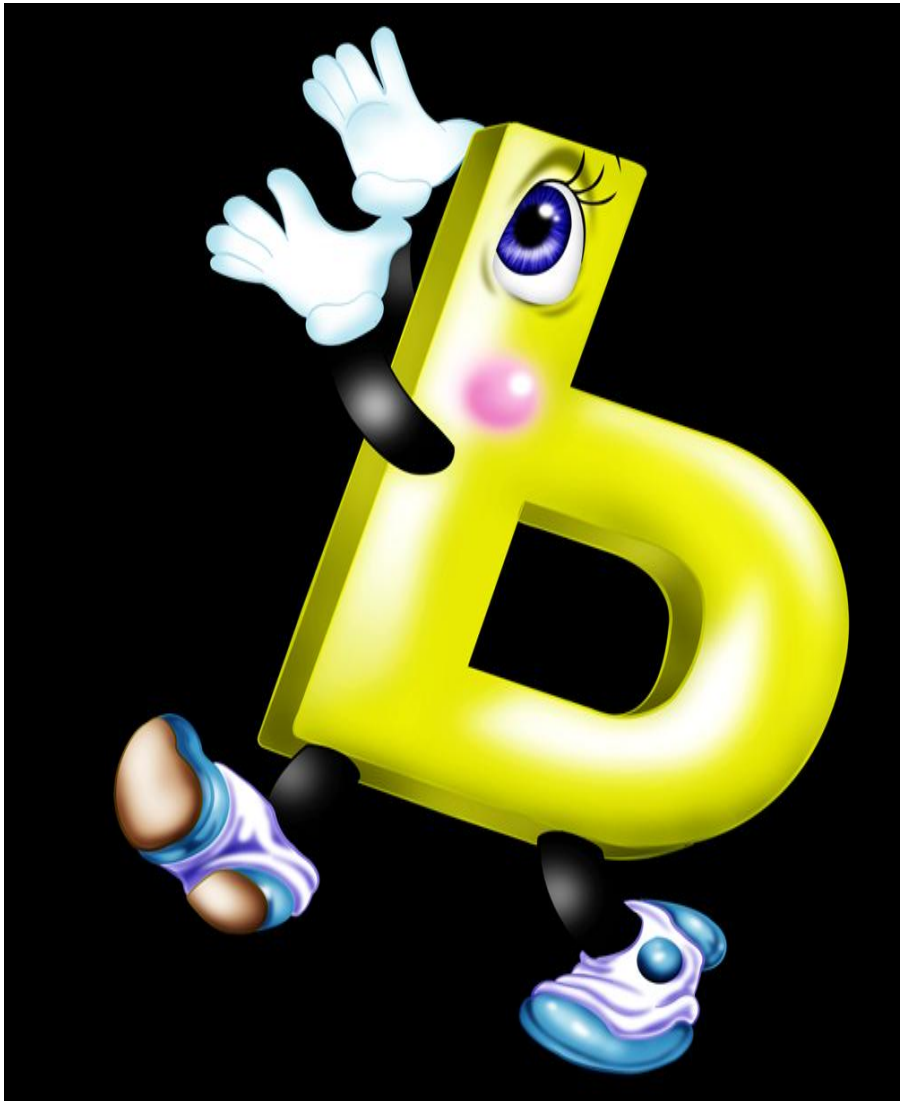

Сколько будет 2+2*2?

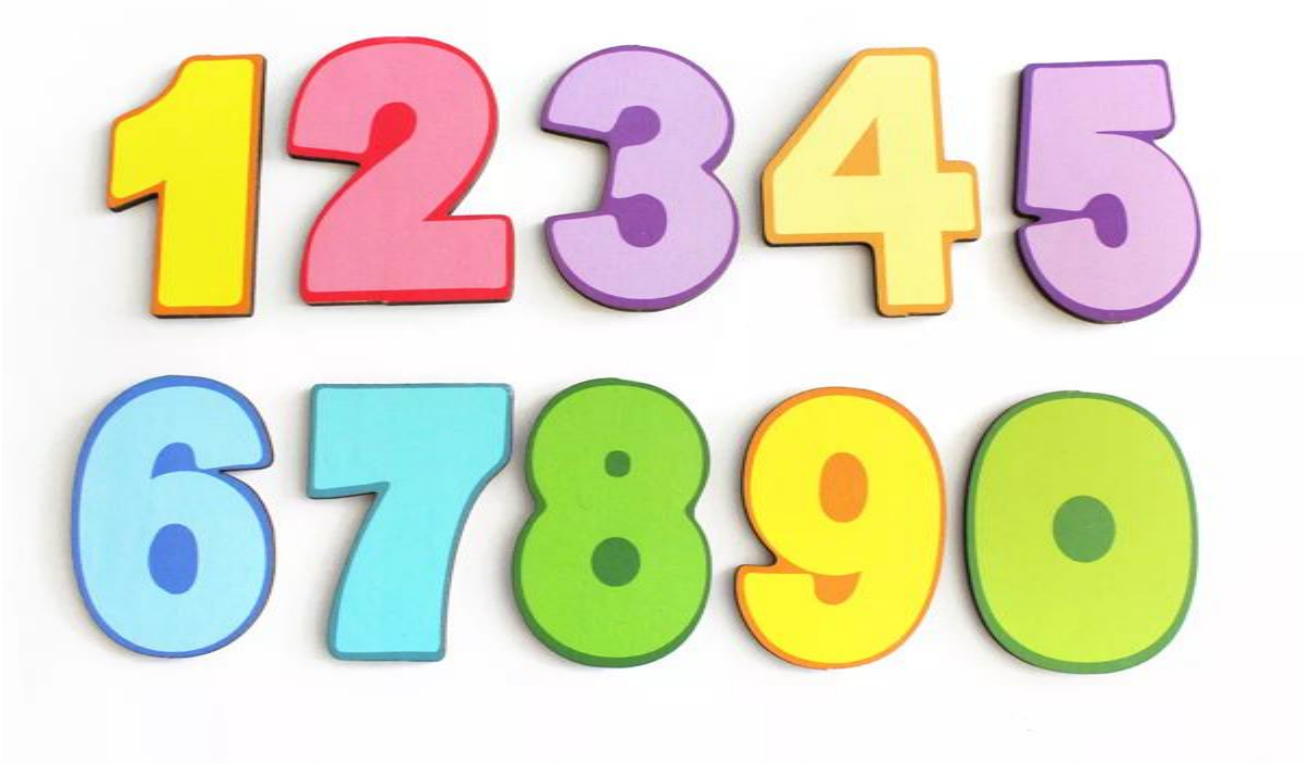

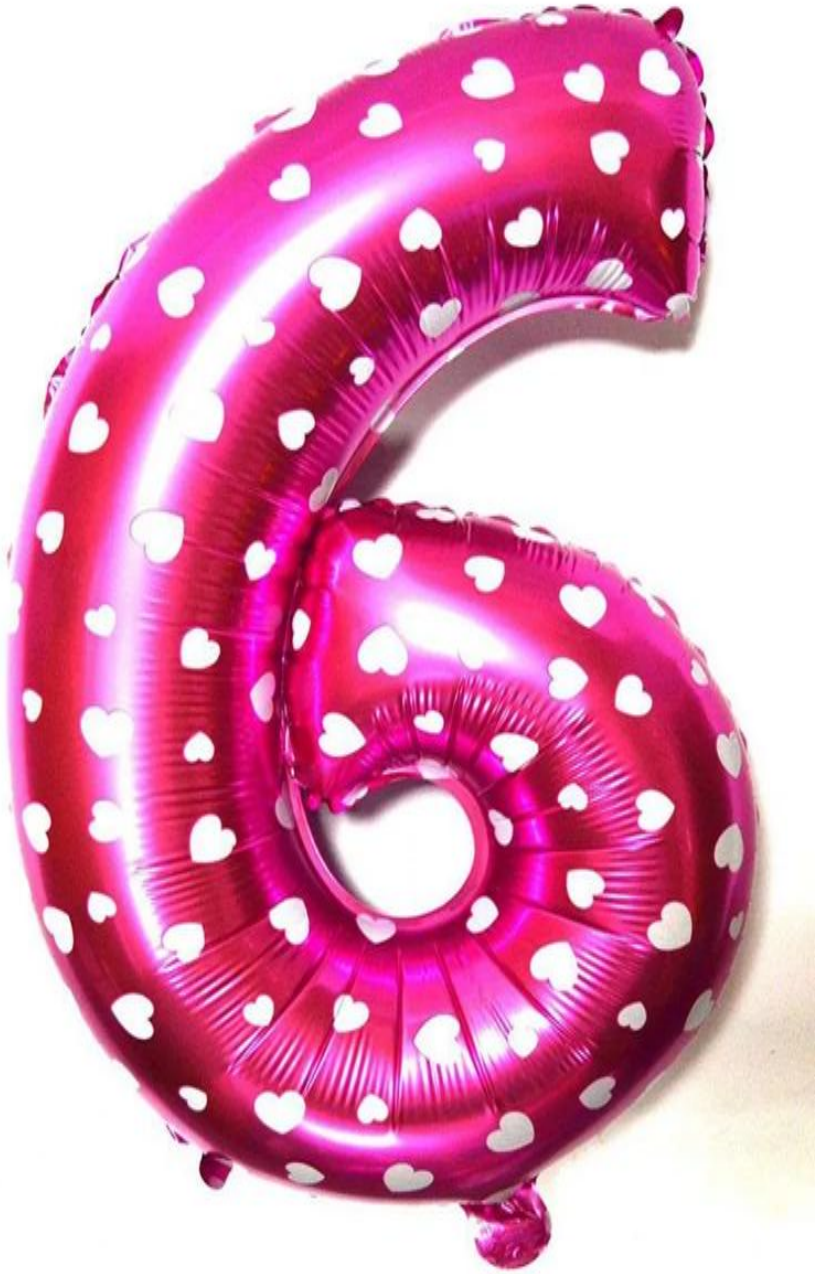

У человека — одно,
у коровы — два,
у ястреба – ни одного.
Что это?

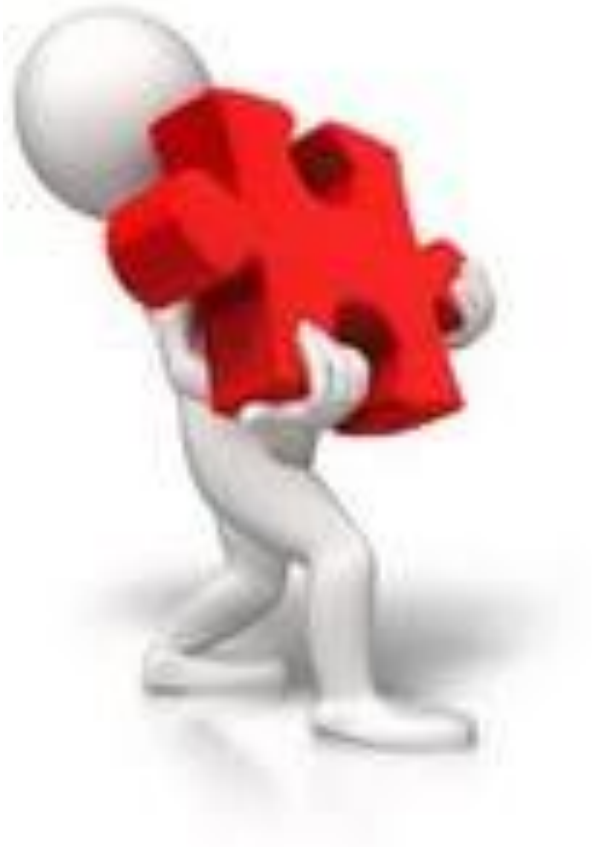

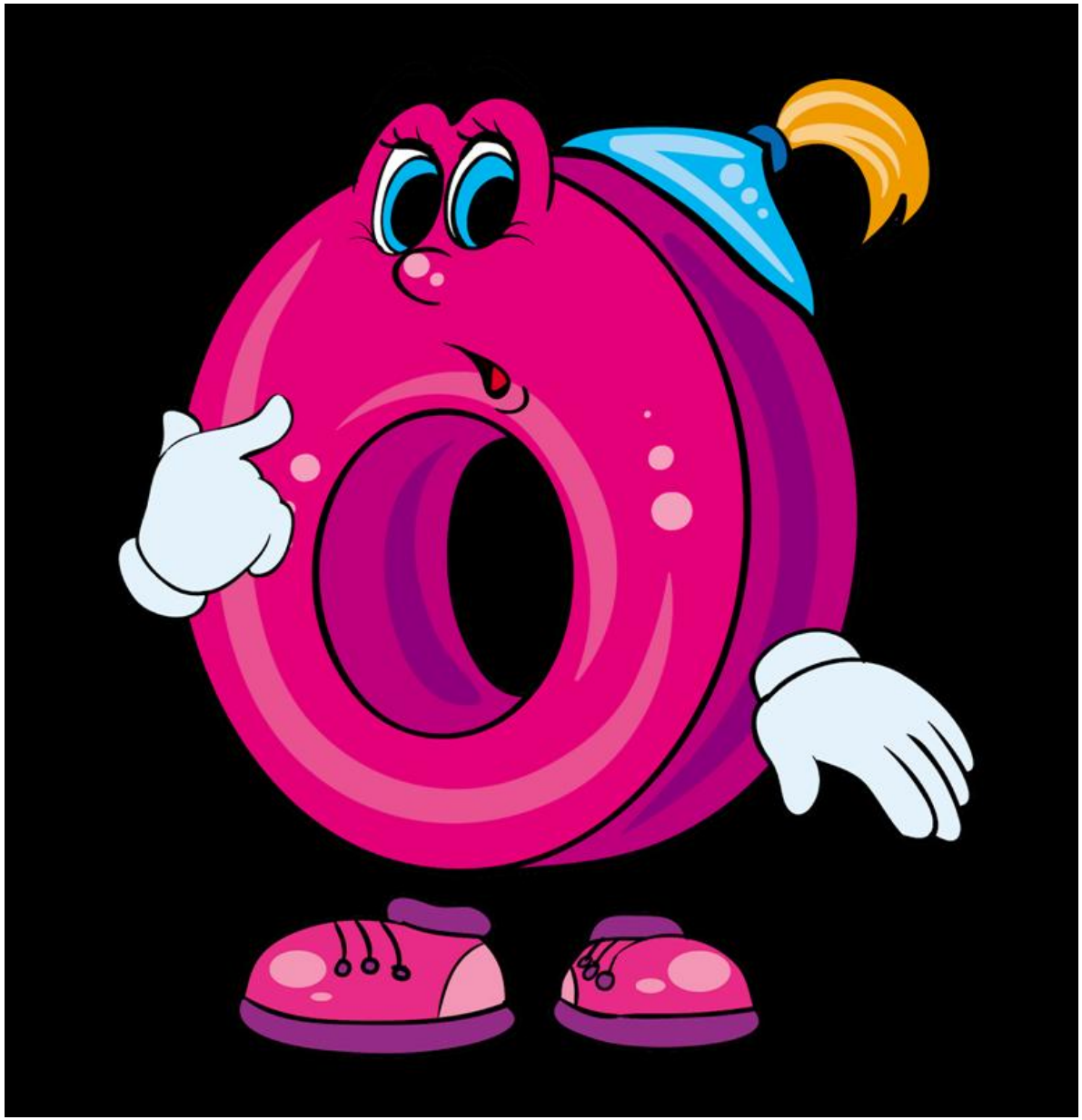

Что не имеет длины, глубины, ширины, высоты, а можно измерить?

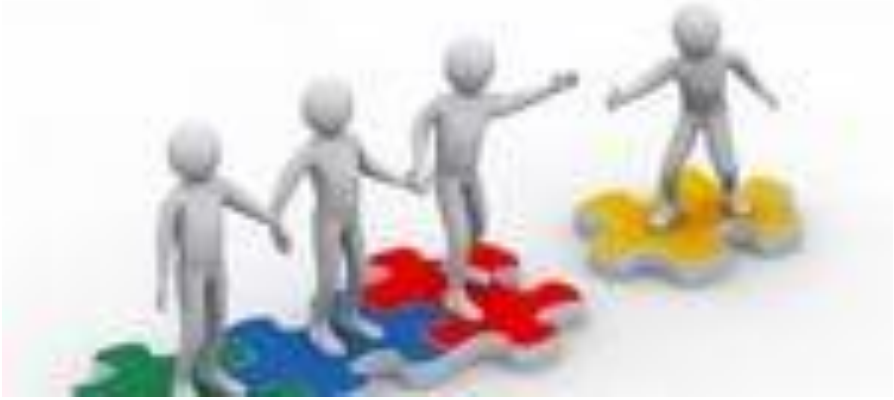

Температуру и время

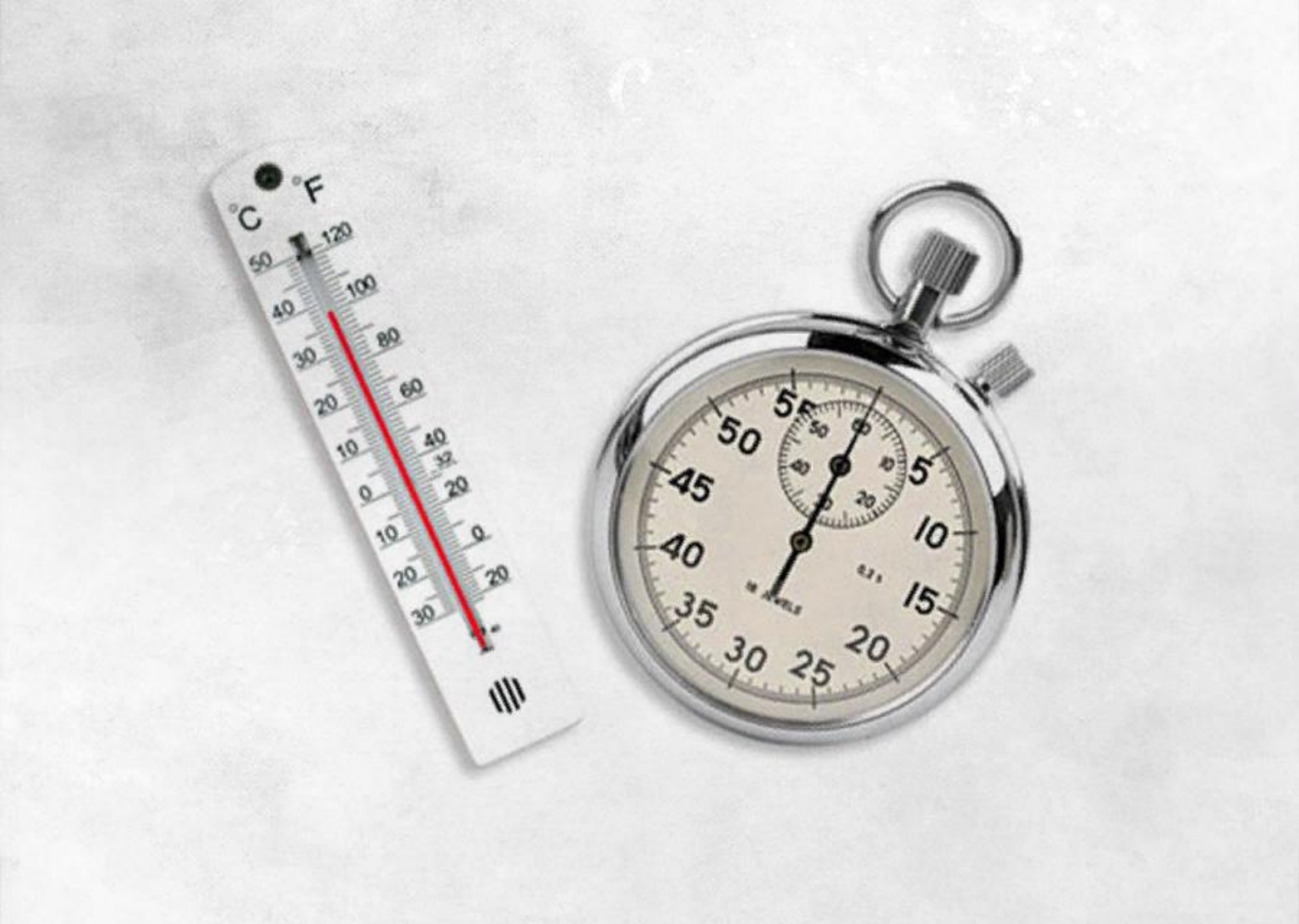

Что бросают,
когда нуждаются в этом,
и поднимают, когда в этом нет нужды?

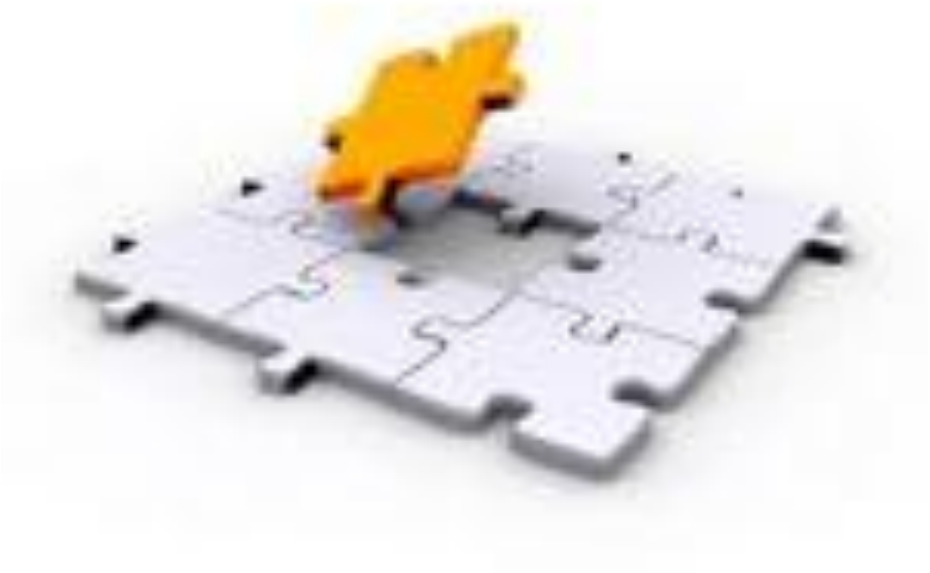

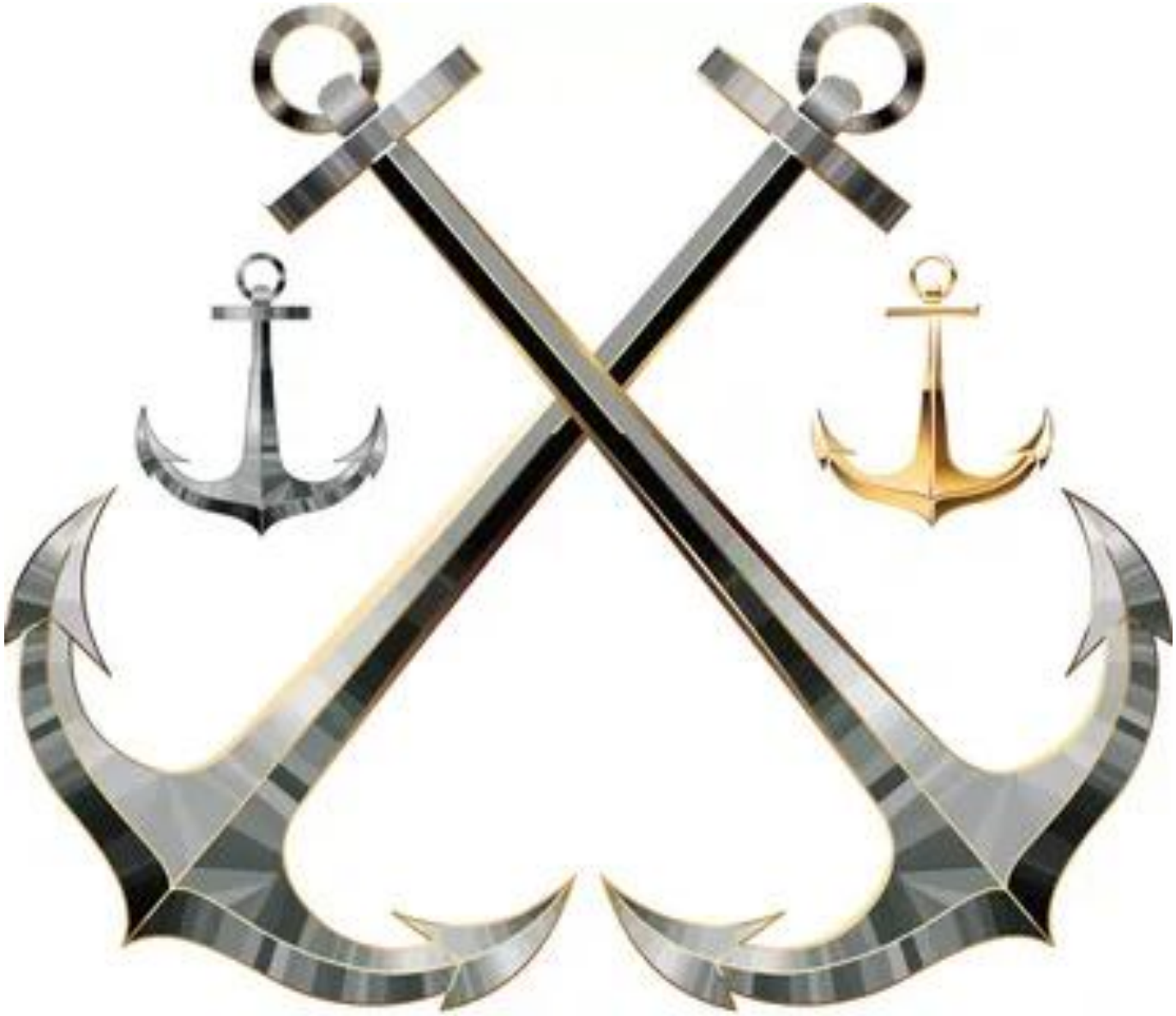

Какими нотами можно измерить расстояние?

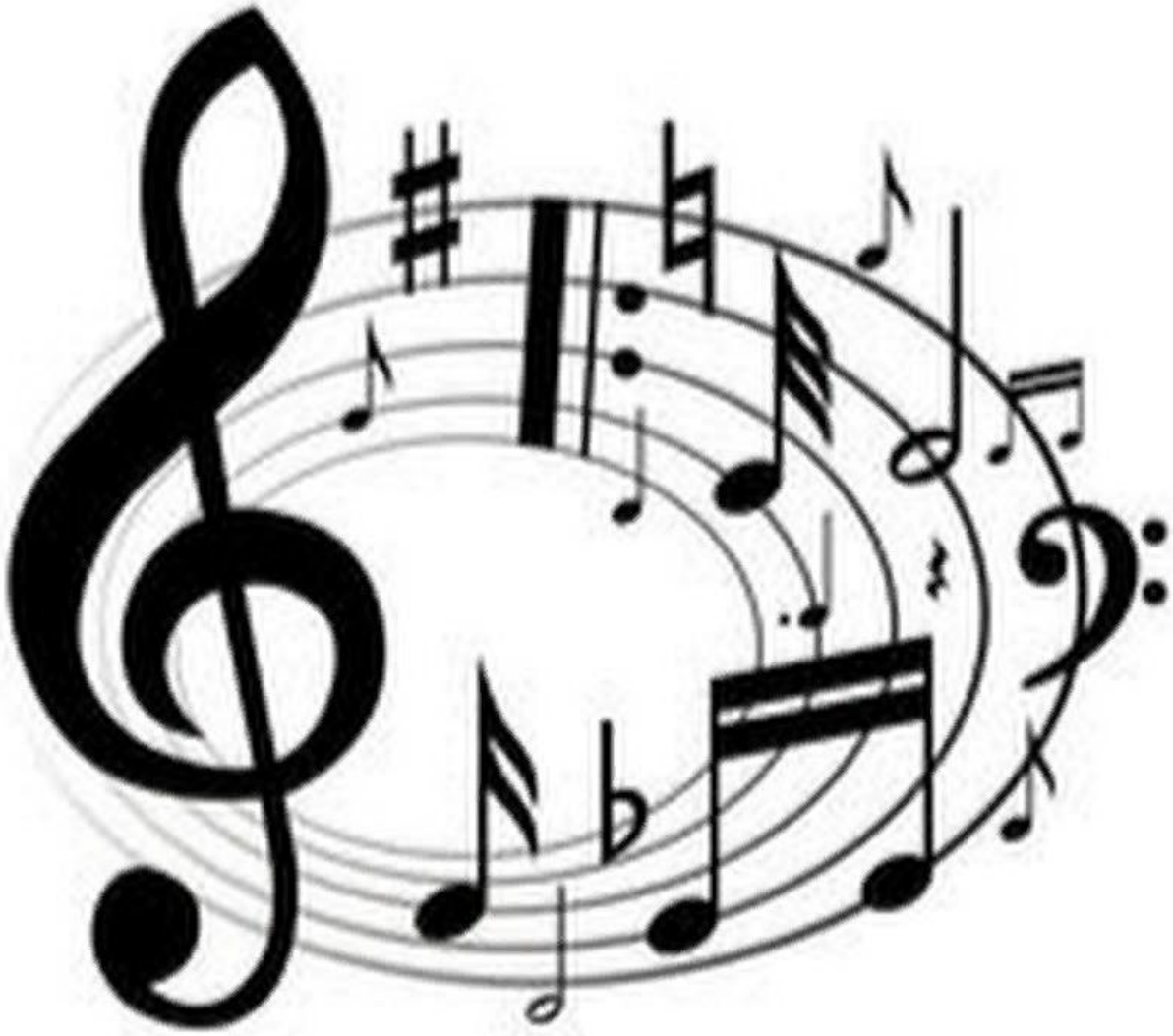

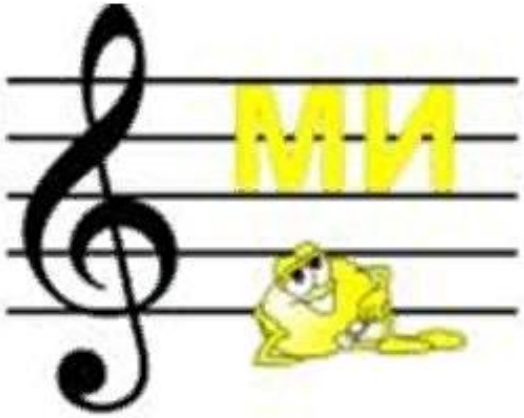

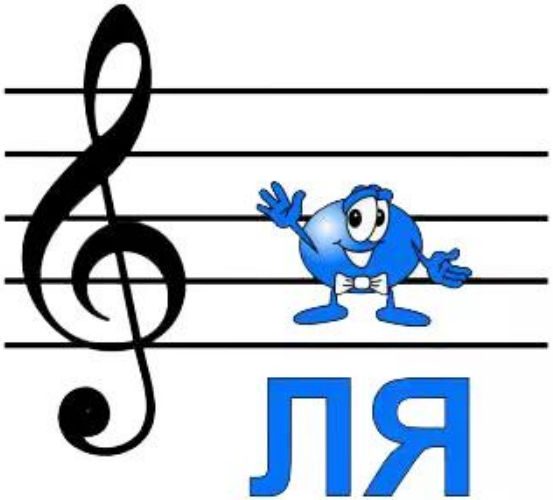

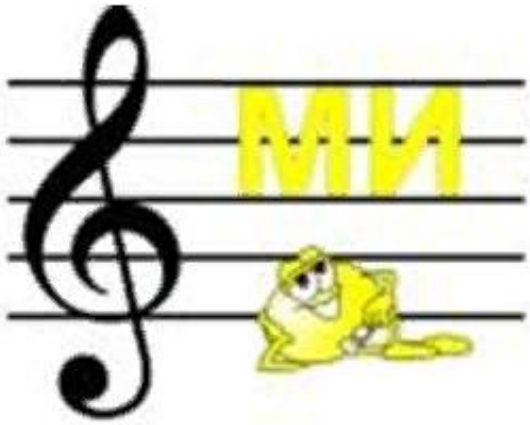

Ми-Ля-Ми

Известна история о маленьком мальчике, который, получив новогодний подарок, попросил маму: «Сними, пожалуйста, крышку. Я хочу подарок погладить». Что же это за подарок?

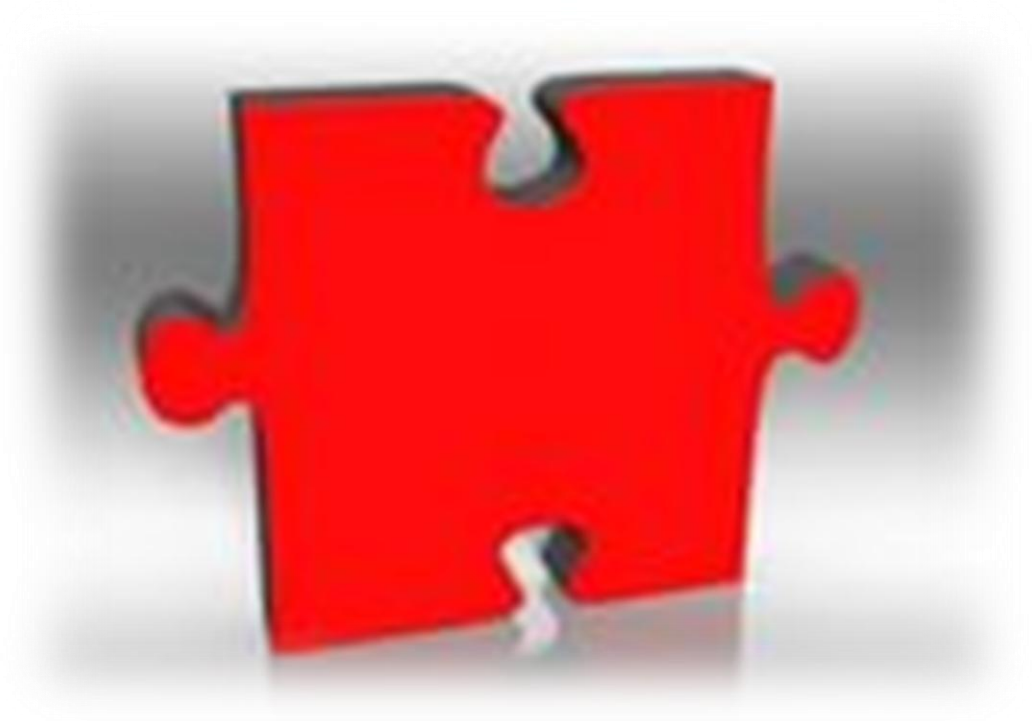

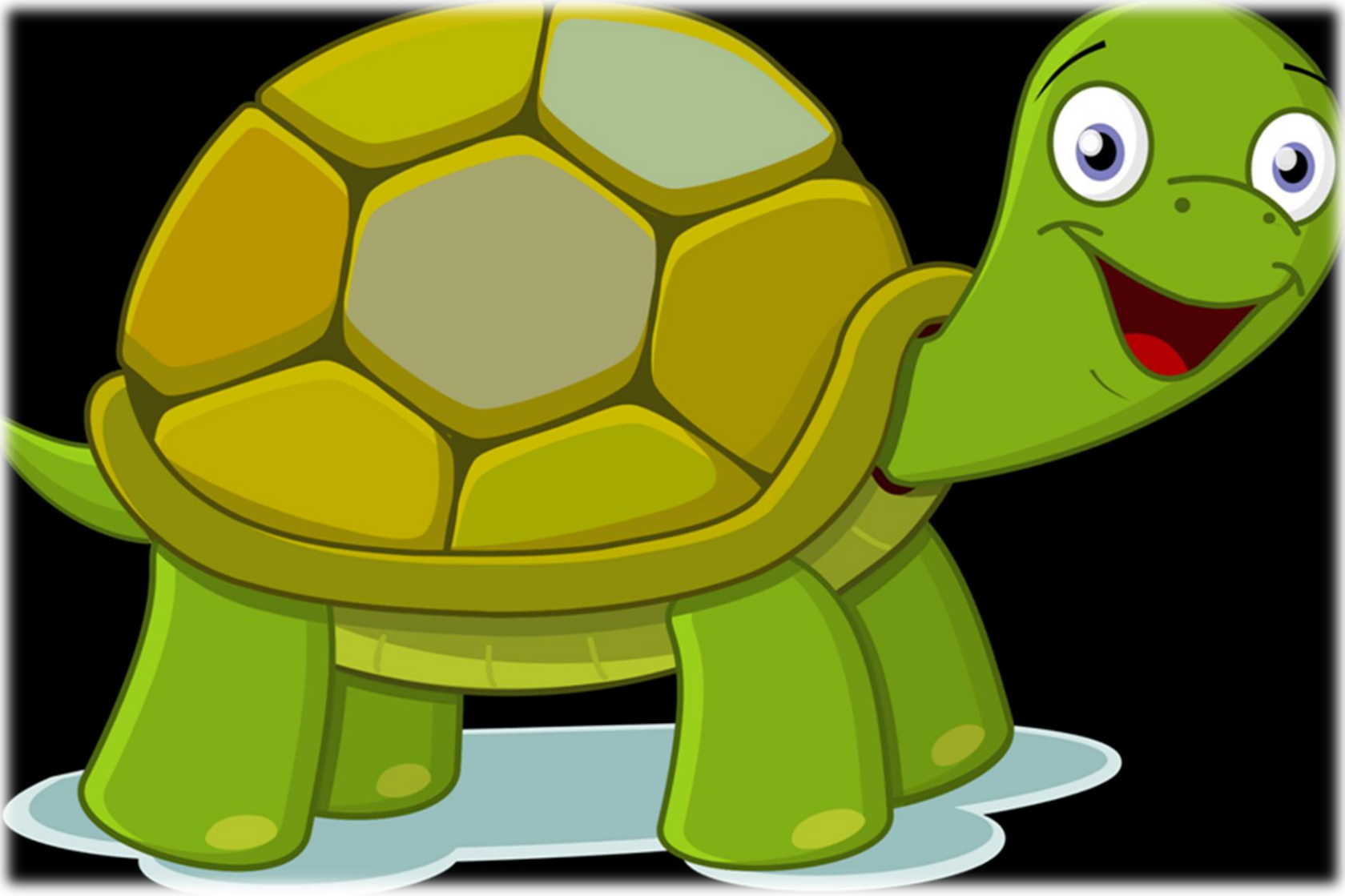

Назовите пятую по площади страну после России, Китая, Канады и США.

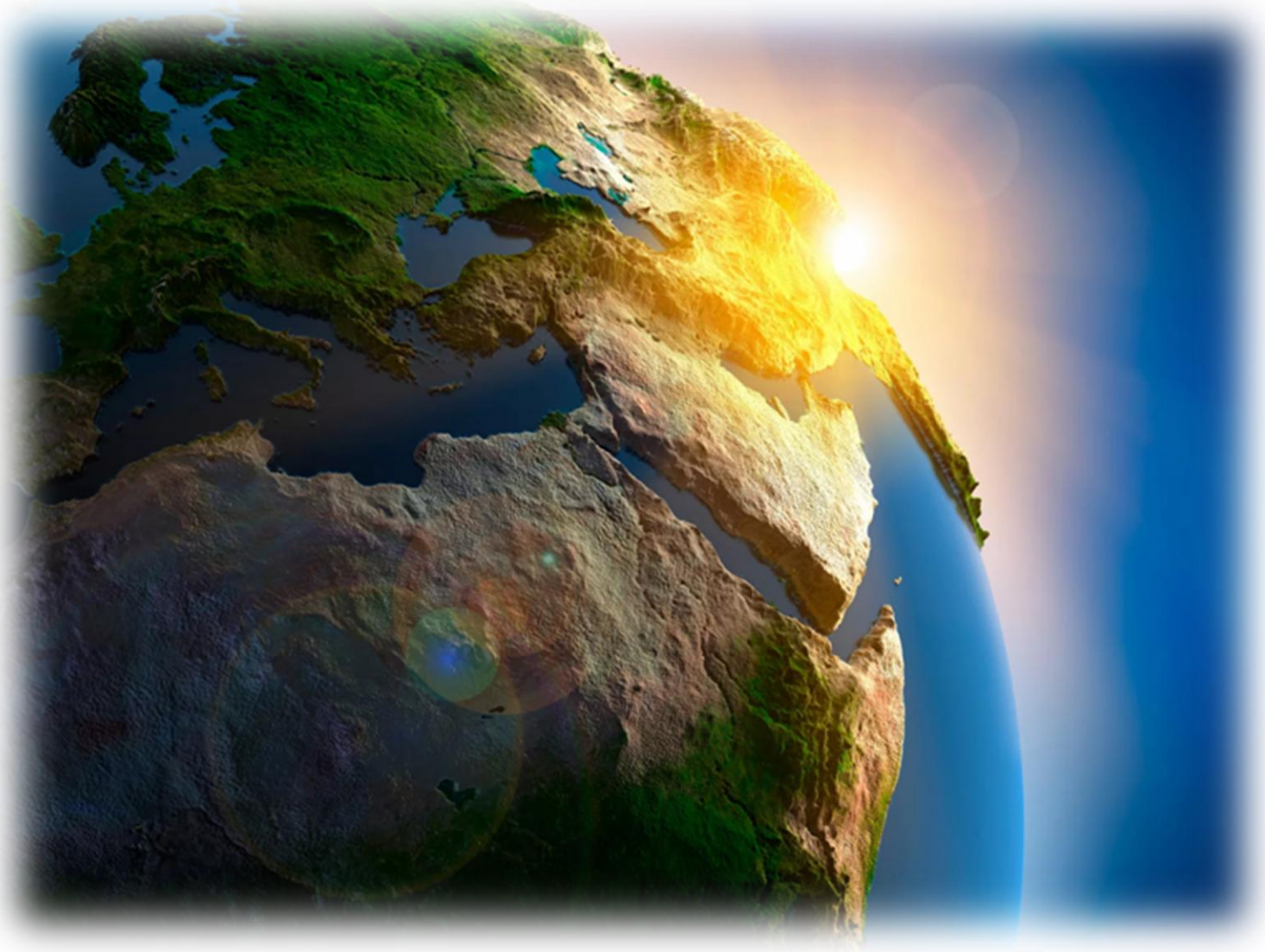

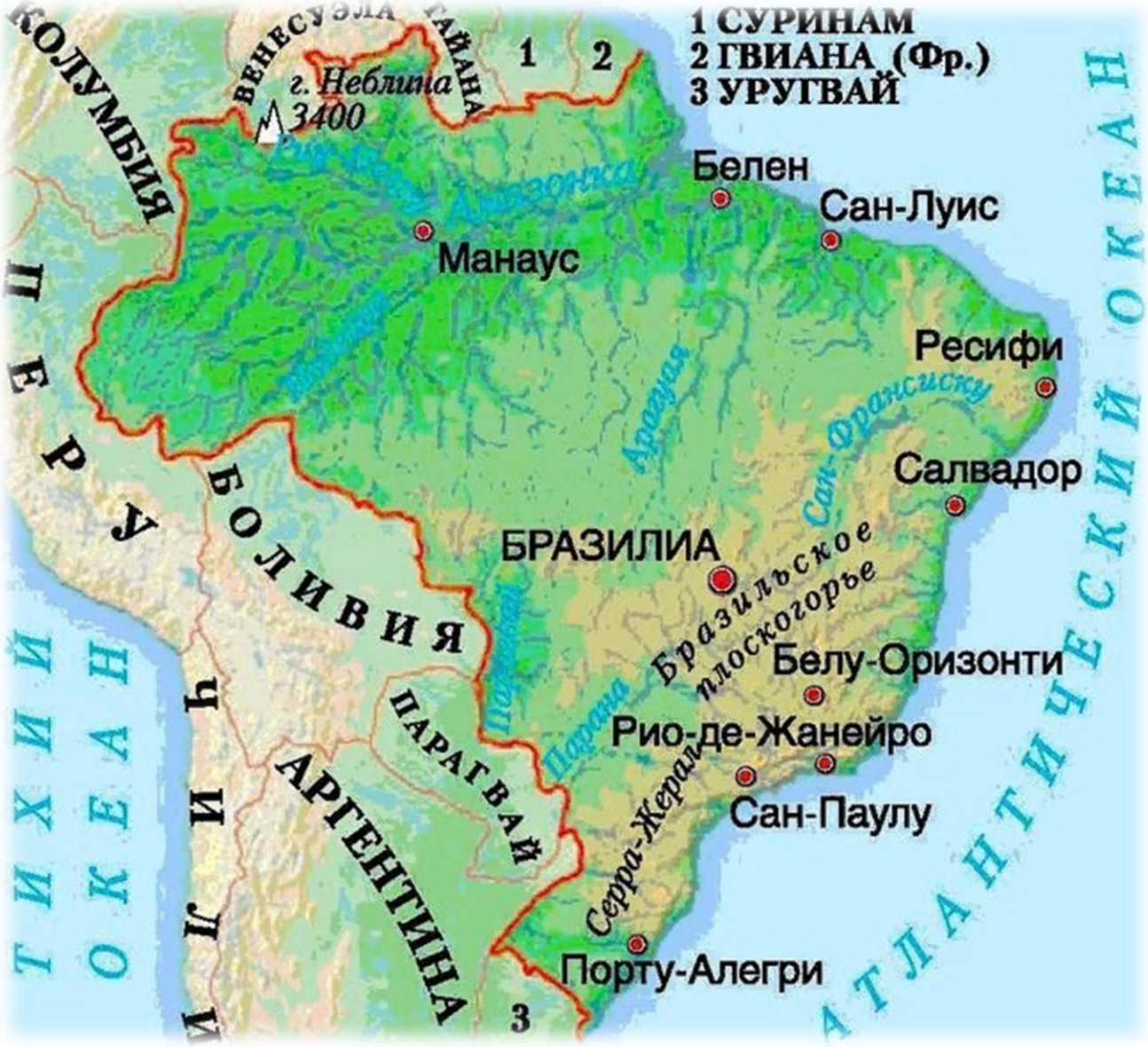
1 СУРИНАМ
2 ГВИАНА (Фр.)
3 УРУГВАЙ
ВЕНЕСУЭЛА
ГАЙАНА
КОЛУМБИЯ
г. Неблина
3400
Амазонка
Белен
Сан-Луис
Манаус
Ресифи
Арагуая
Сан-Франсиску
Салвадор
БРАЗИЛИА

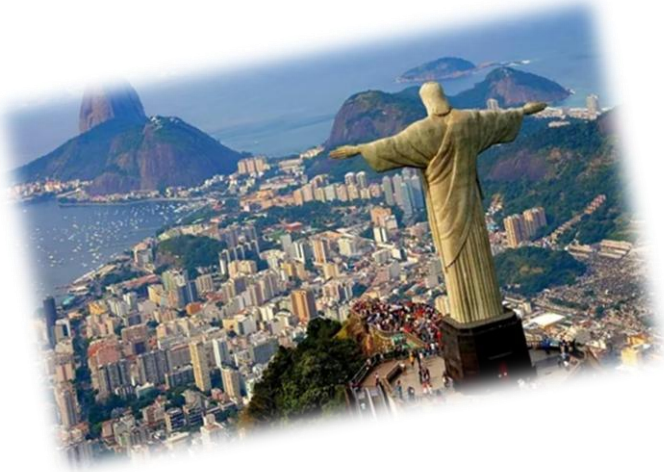

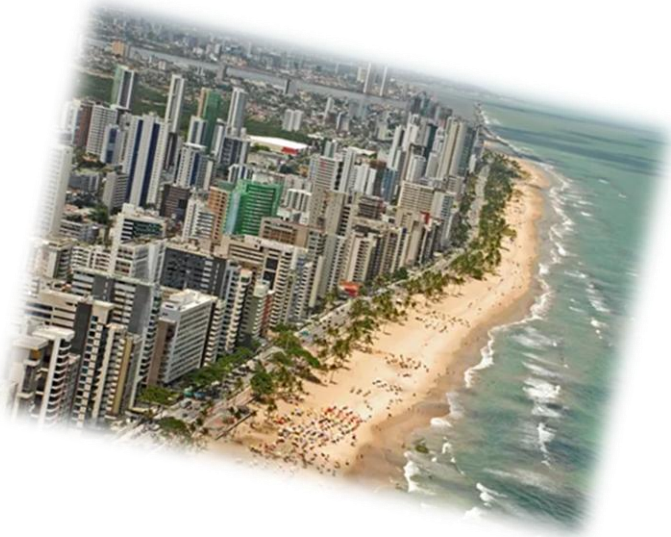

Бразильское плоскогорье
БОЛИВИЯ
ПЕРУ
Белу-Оризонти
Парана
Рио-де-Жанейро
ПАРАГВАЙ
АРГЕНТИНА
Сан-Паулу
Серра-Жерал
ЧИЛИ
Порту-Алегри
ТИХИЙ ОКЕАН
АТЛАНТИЧЕСКИЙ ОКЕАН

Бразилия

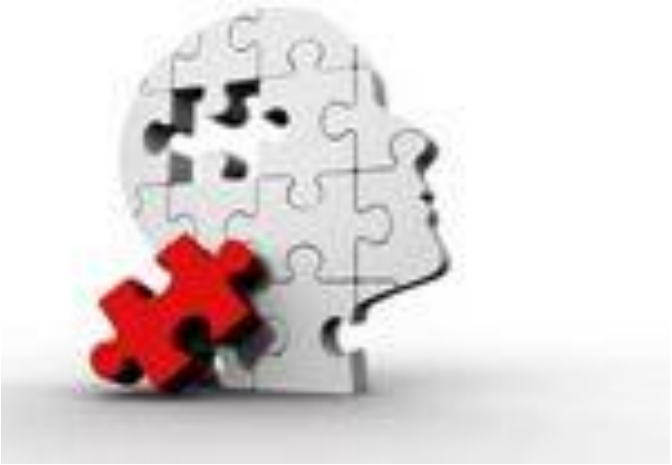

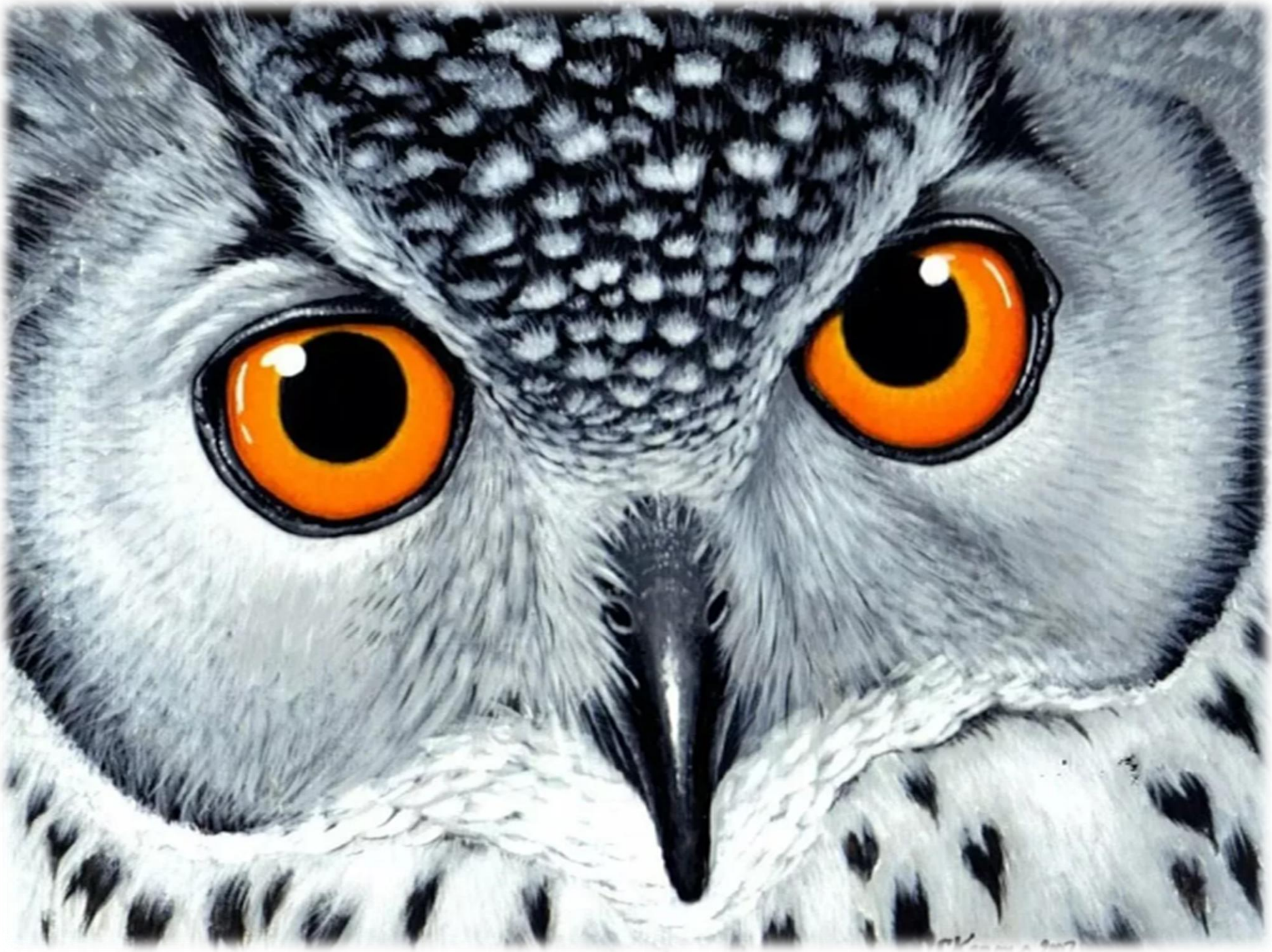

Единственная птица,
у которой есть ушные раковины?

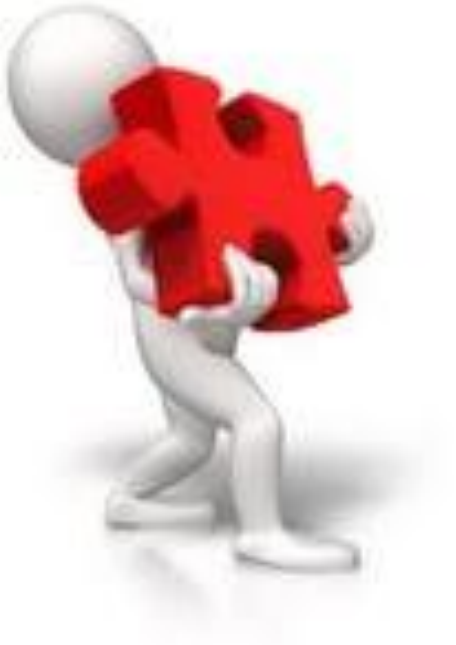

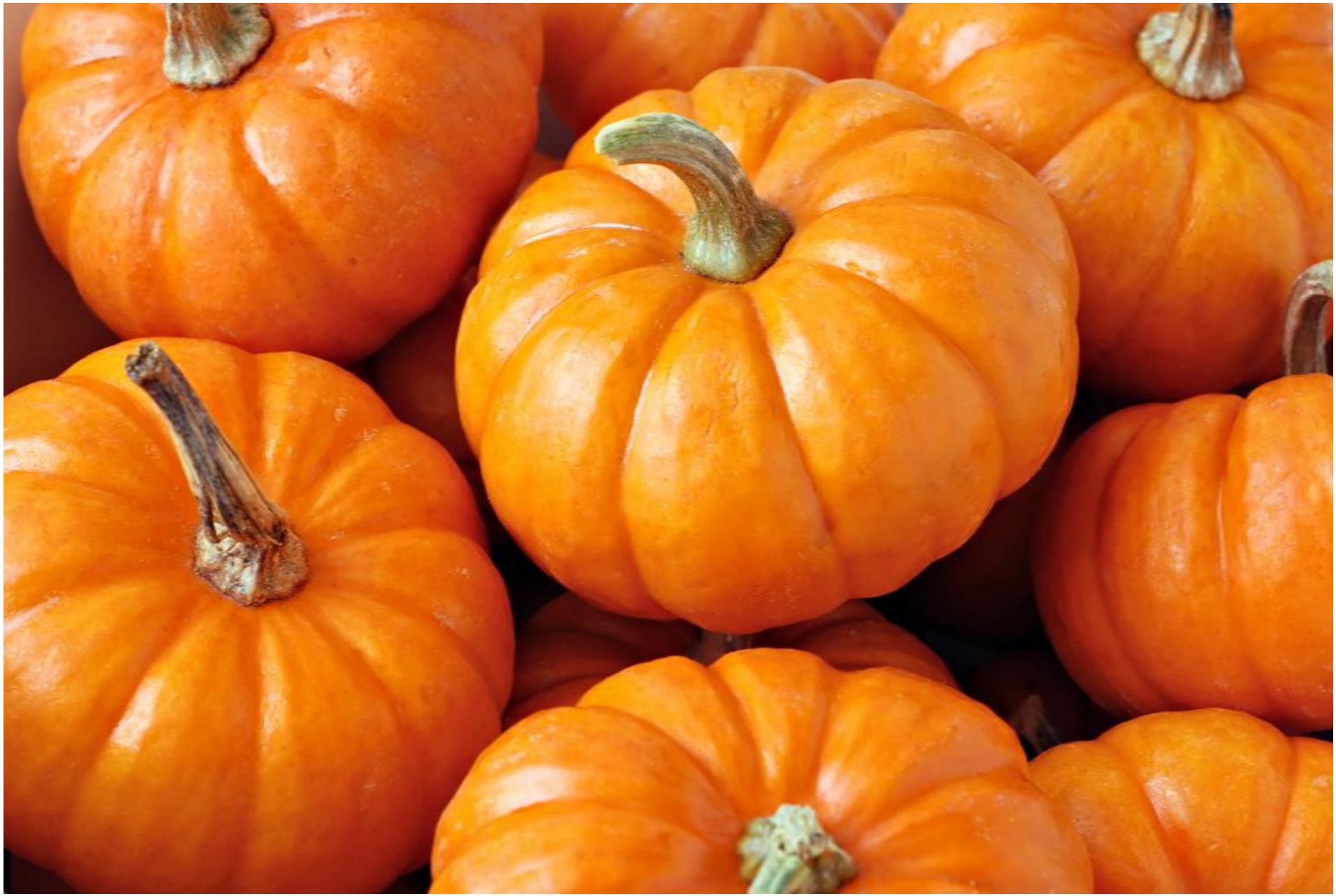

Назовите растение,
у которого самые большие плоды.

в какой стране город Калькутта?

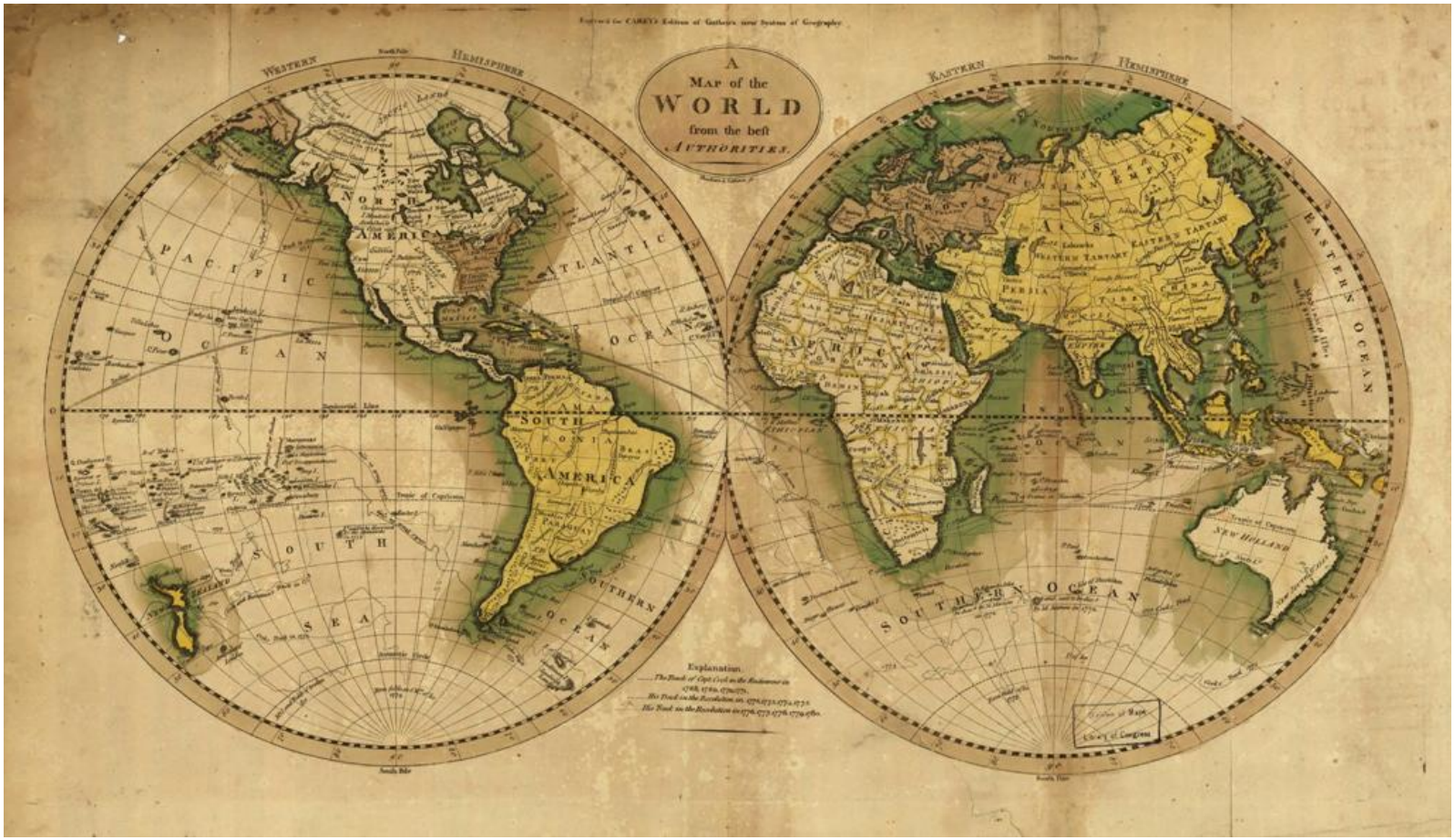

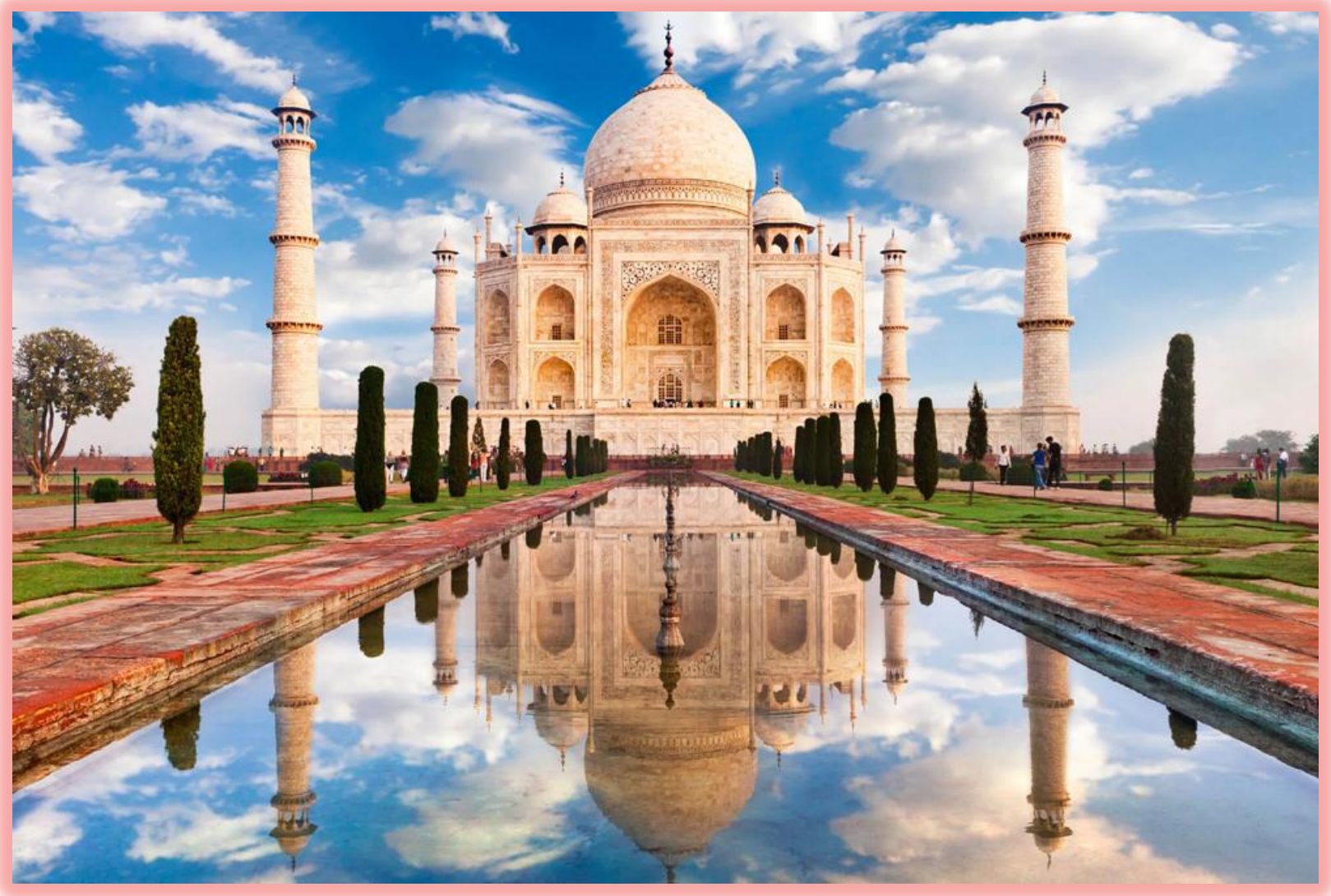

Индия

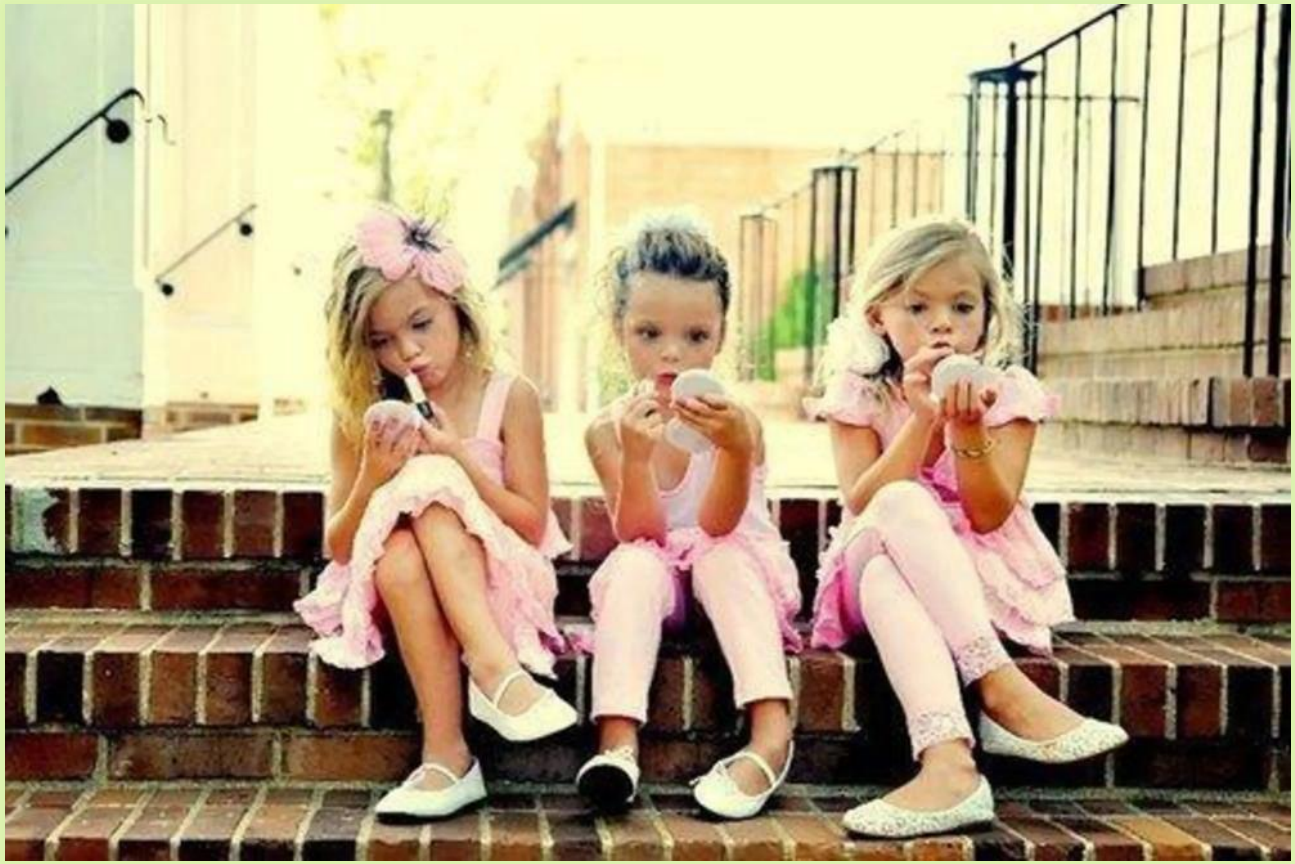

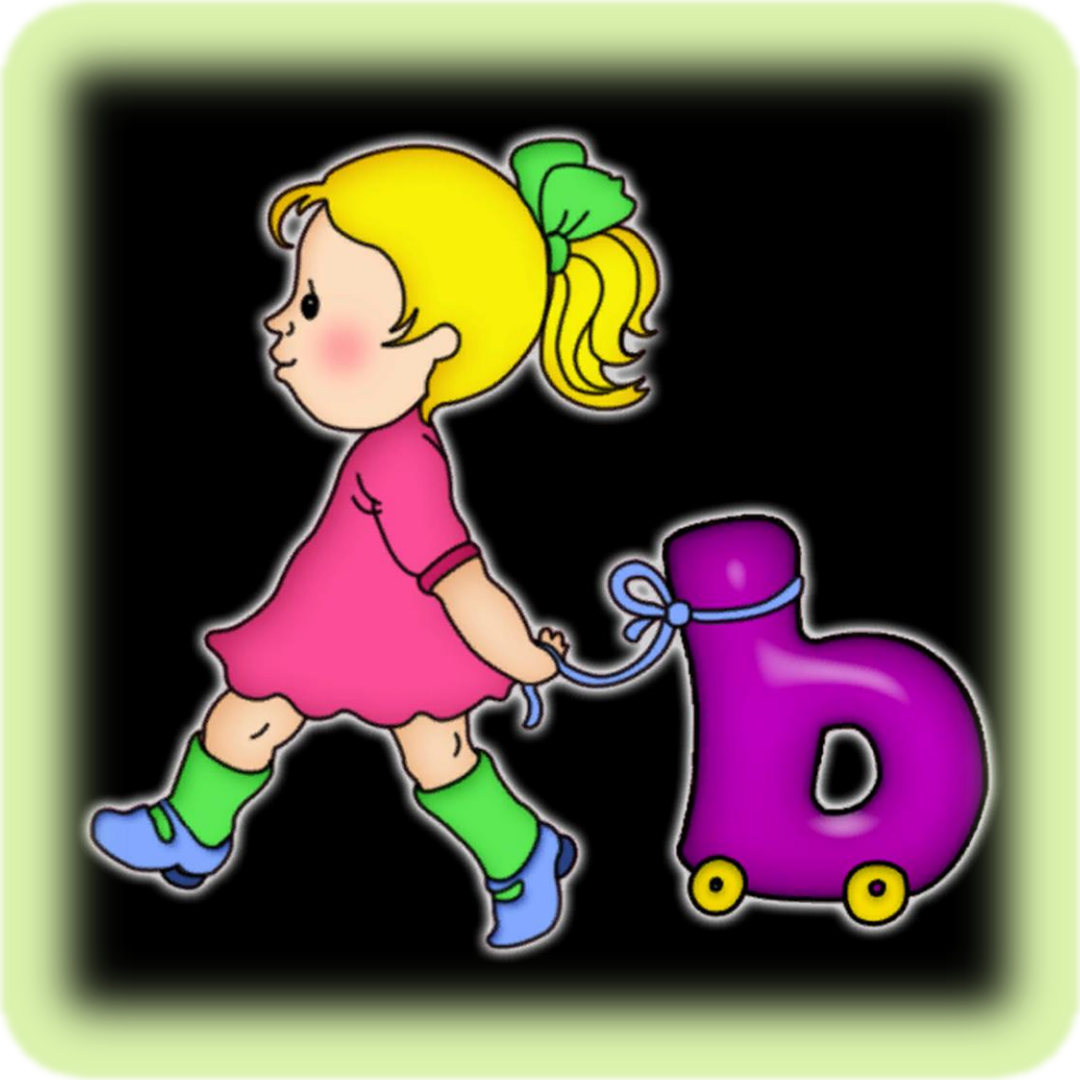

Как известно, многие женские (полные) имена заканчиваются либо на А, либо на Я:
Анна, Мария, Ольга и т. д.

Назовите имена заканчивающиеся на - **Ь.**

Любовь
Амаль
Гюзель (Гузель)
Шармель
Жизель
Николь
Рахиль
Нинель
Эсфирь
Ассоль
Адель
Айгуль
Руфь
Изабель
Мишель

Какая трава самая высокая?

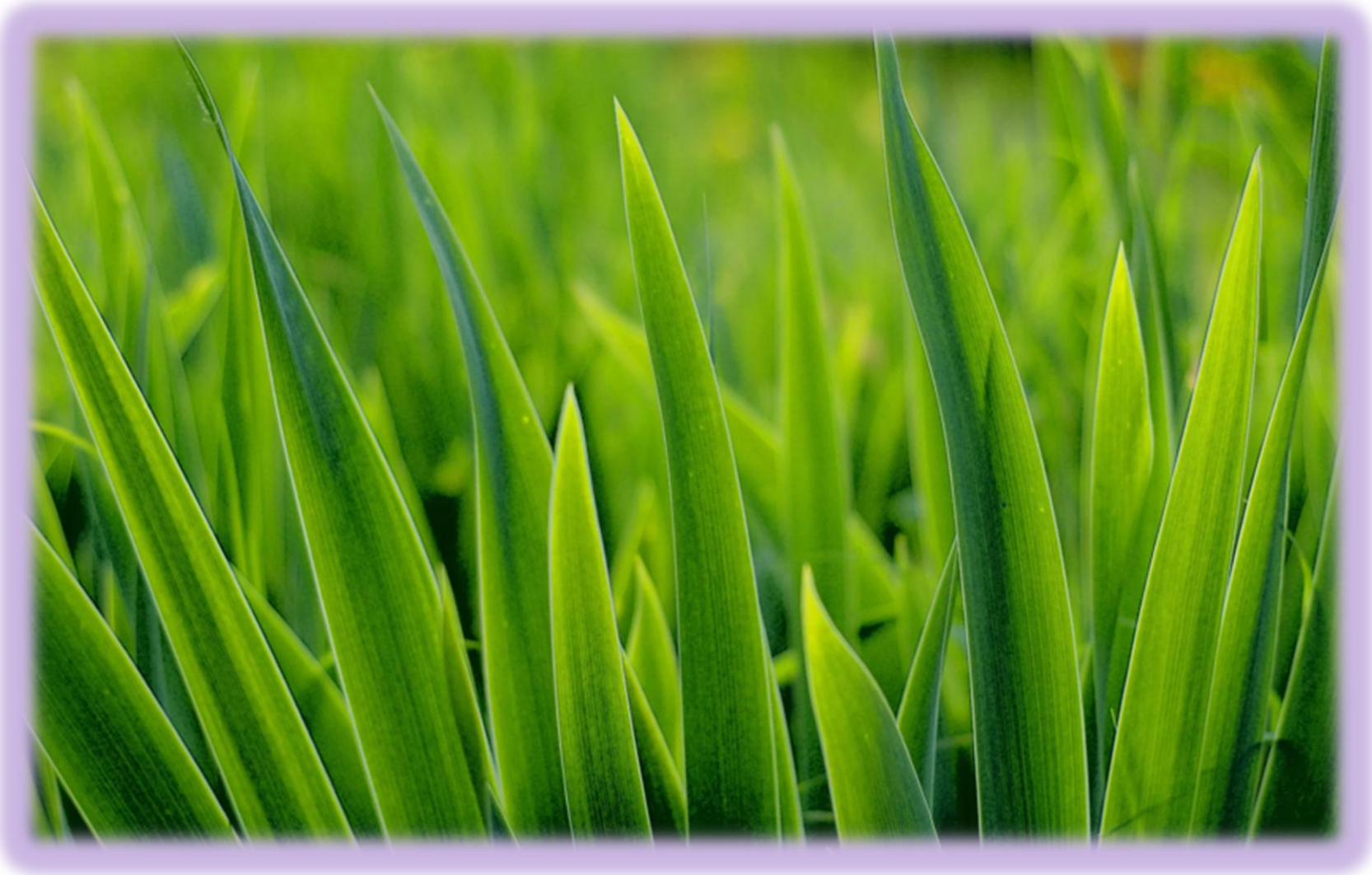

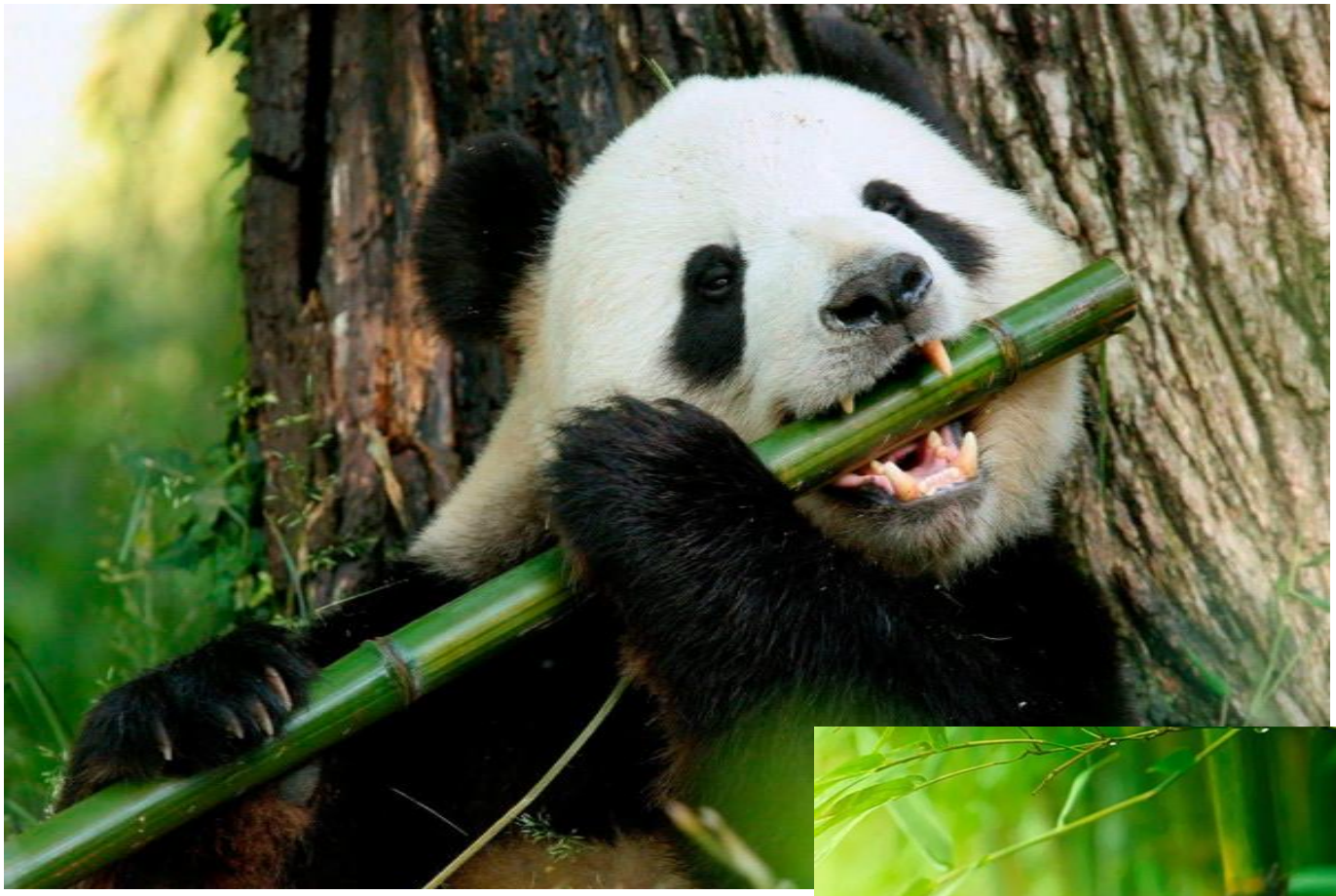

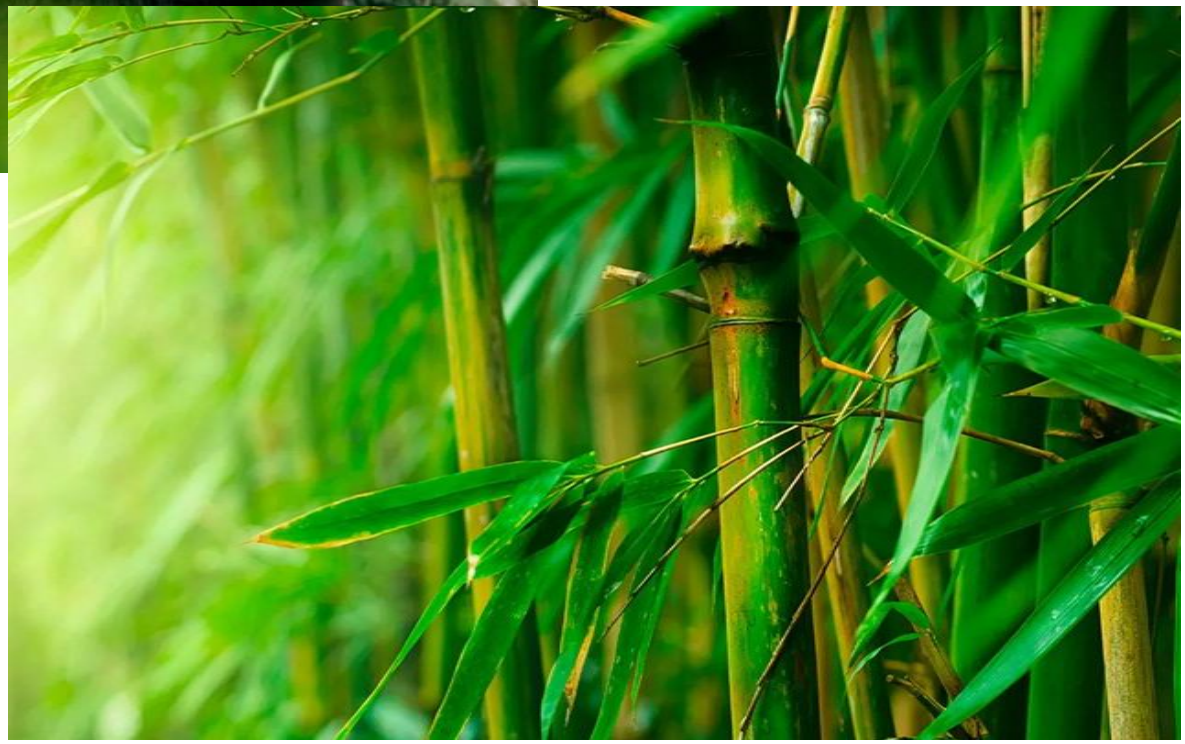

Бамбук

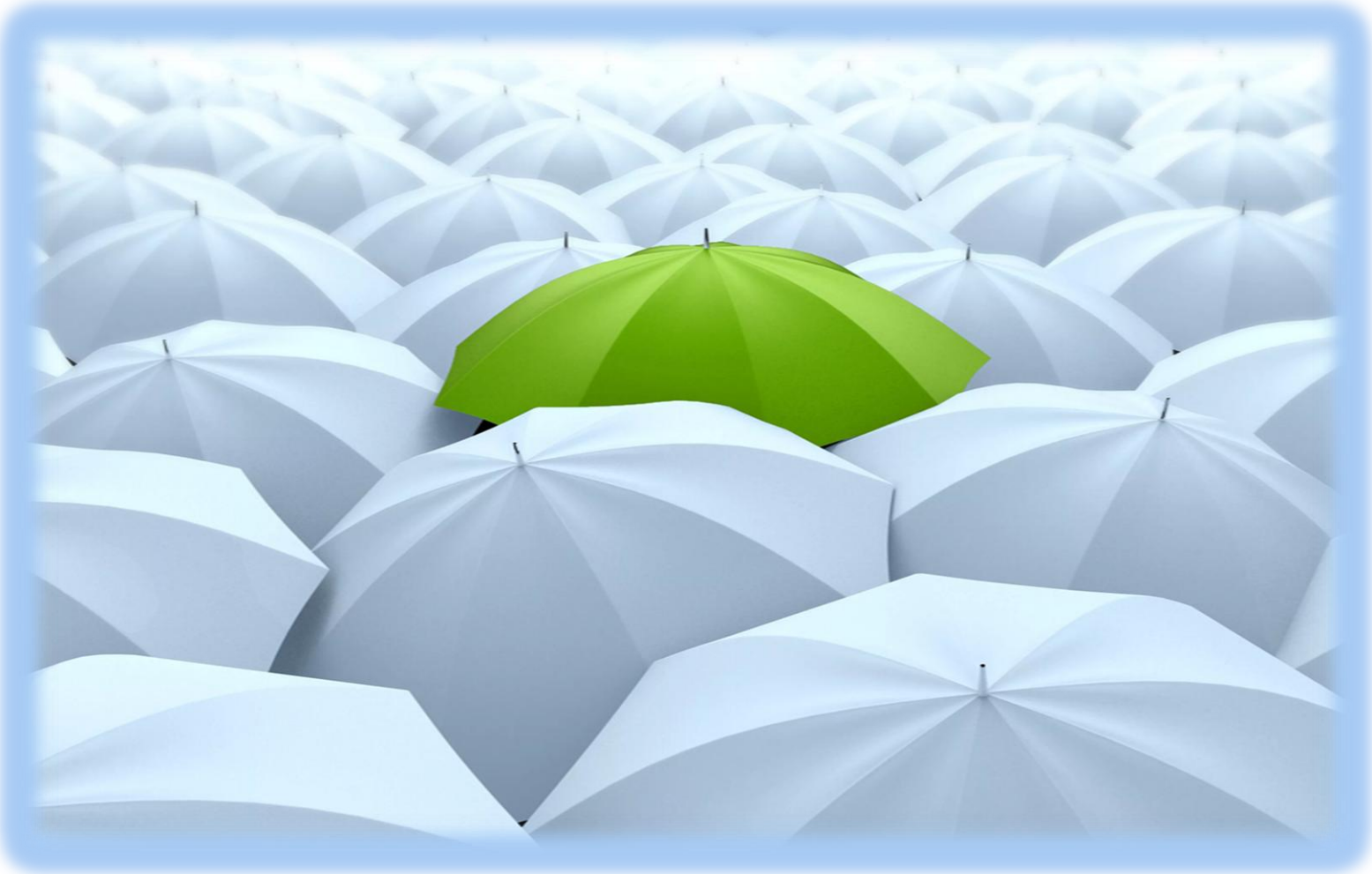

Что считается грязным, когда оно белое,
и чистым, когда оно зелёное?

Классная доска.

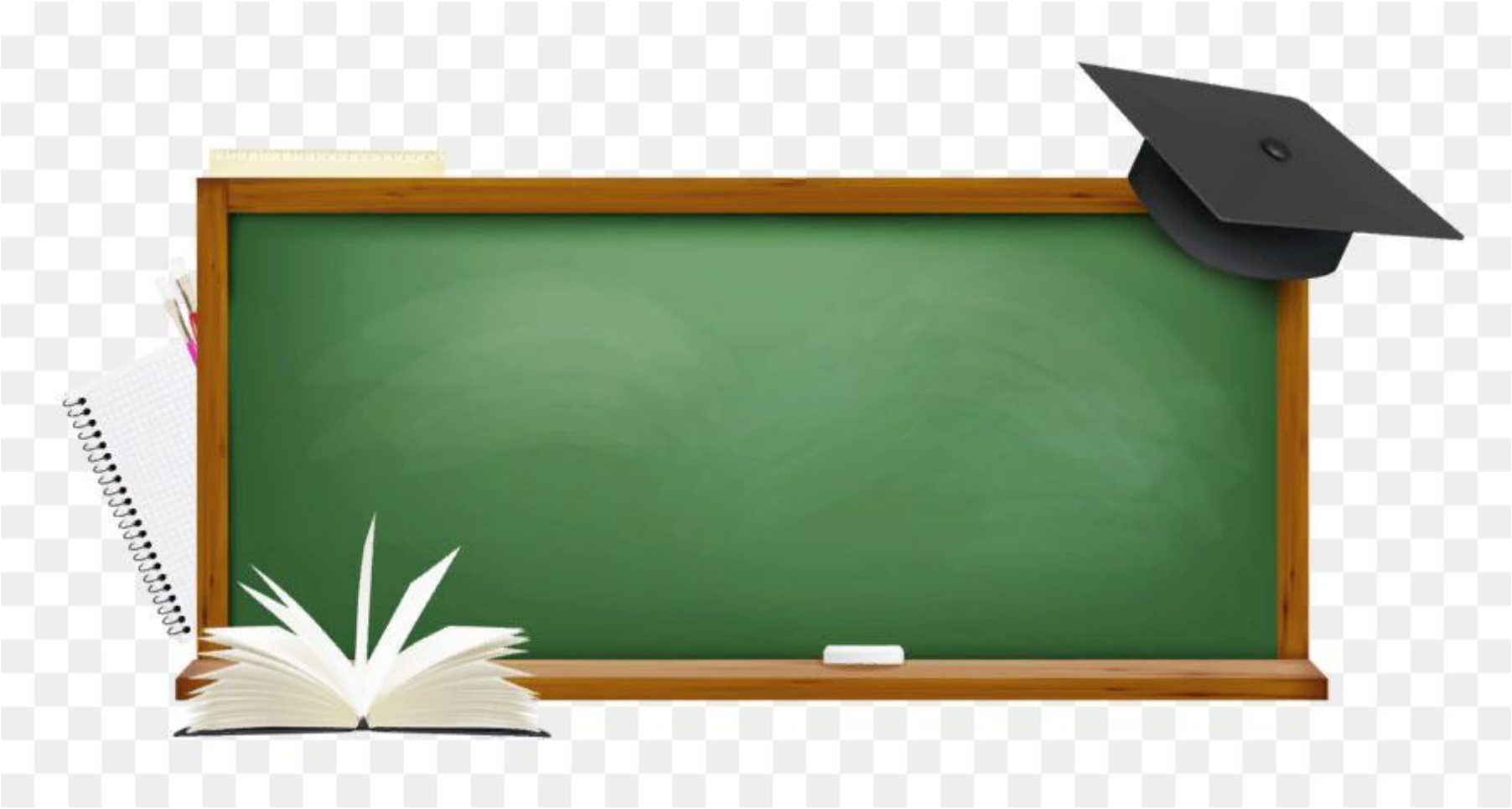

Итальянский флаг красно-бело-зеленого цвета.
Какая ягода в разрезе помогла итальянцам выбрать эти цвета?

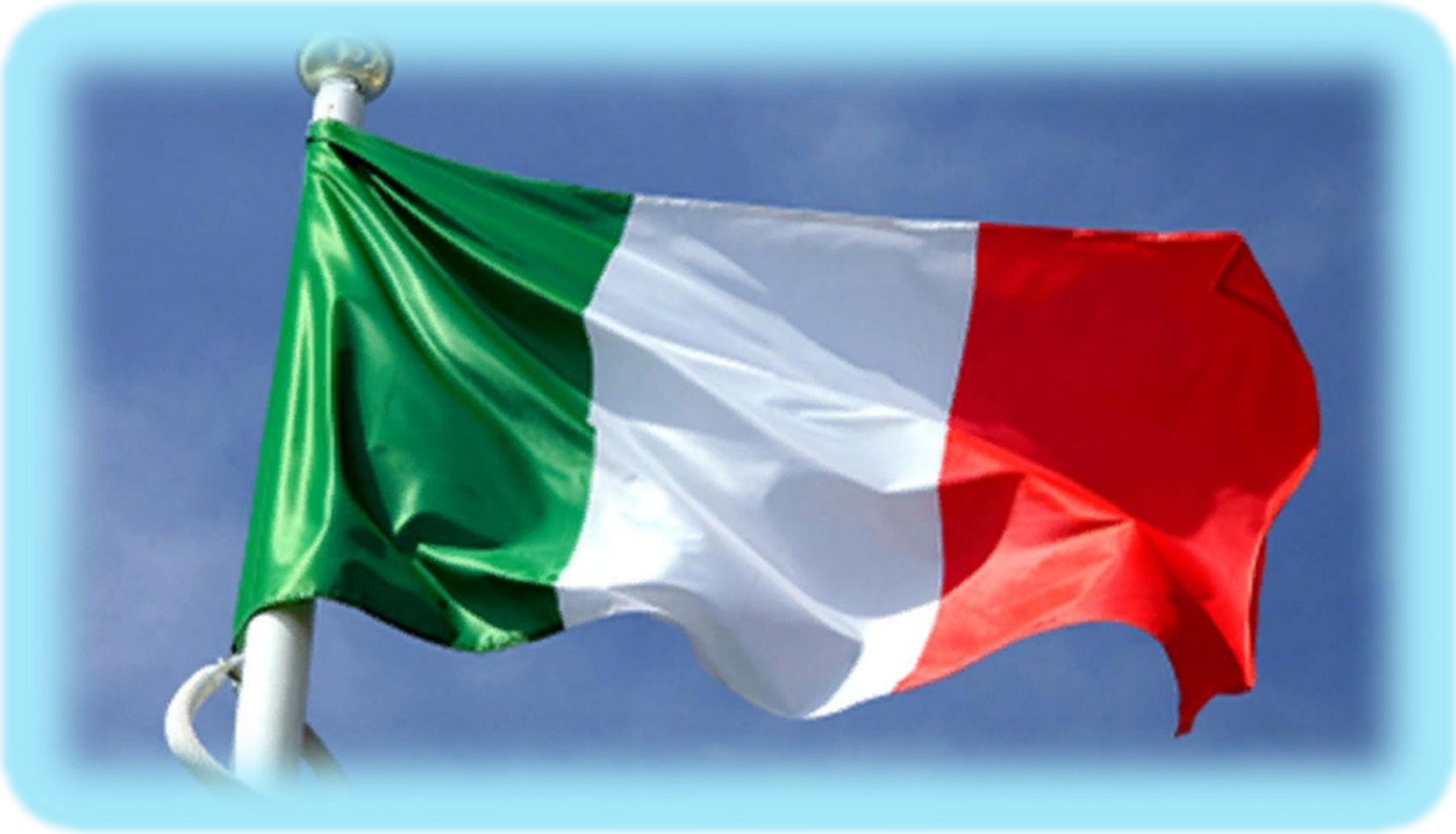

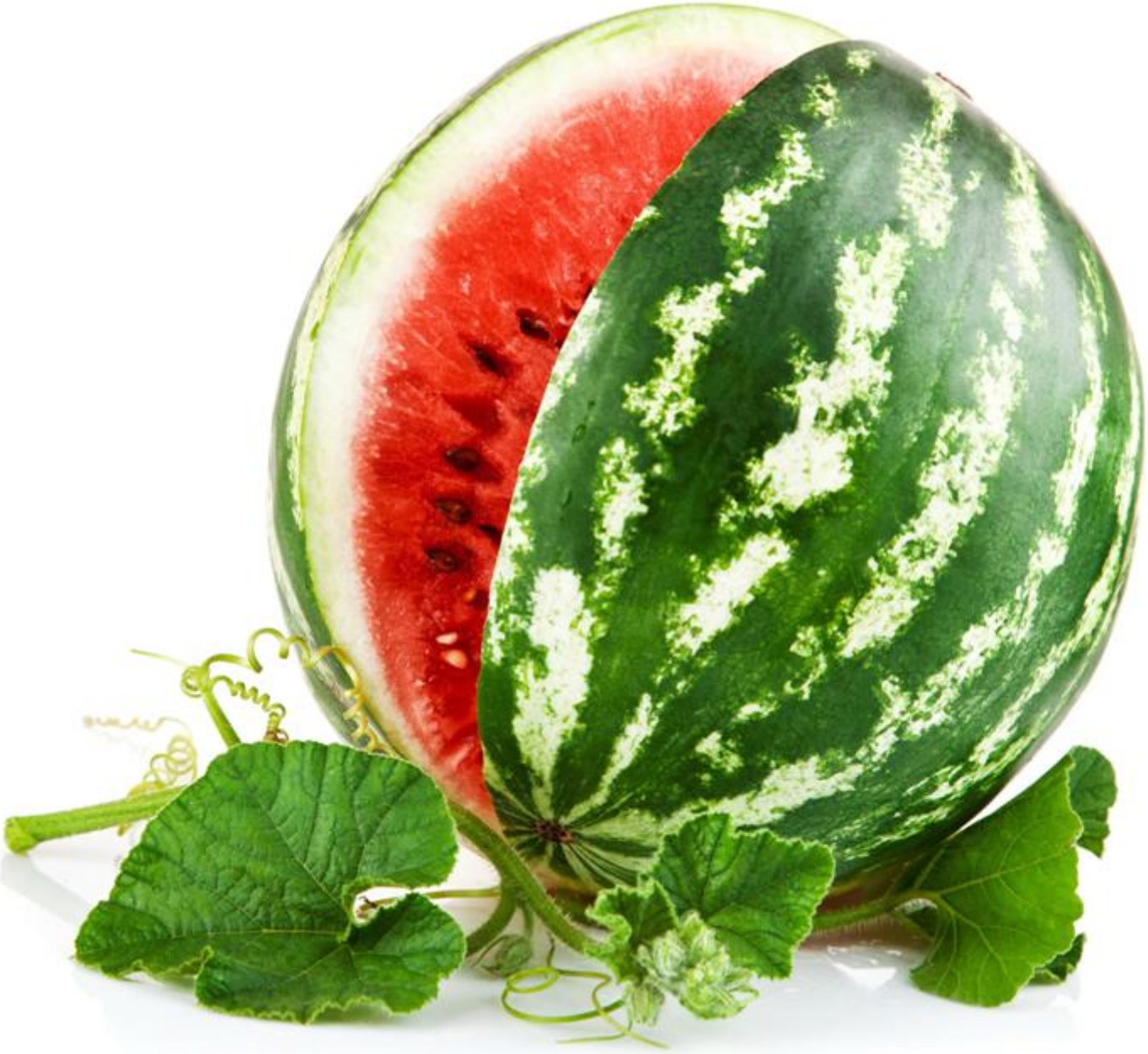

Какой сказочный герой от рождения владел тремя языками?

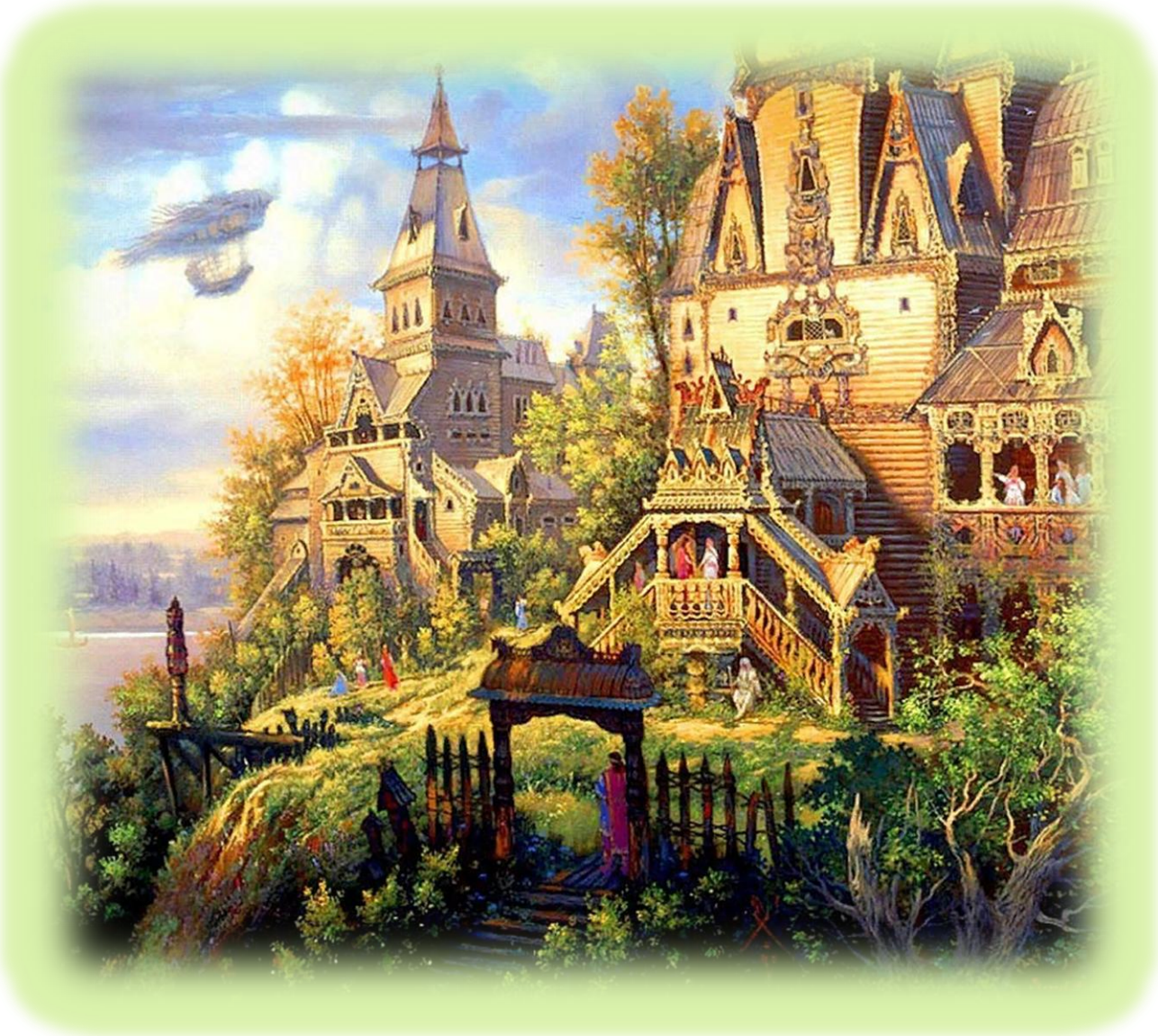

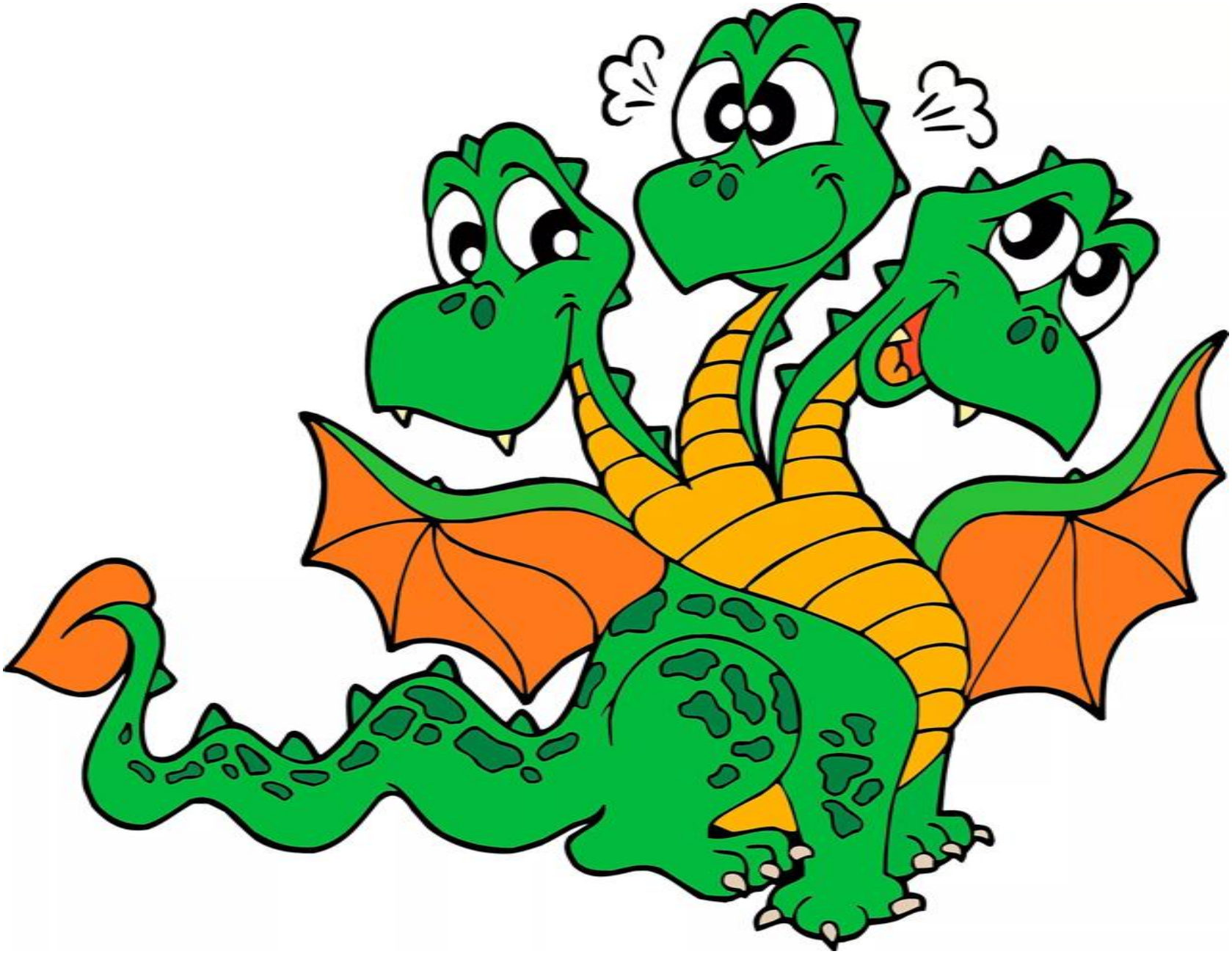

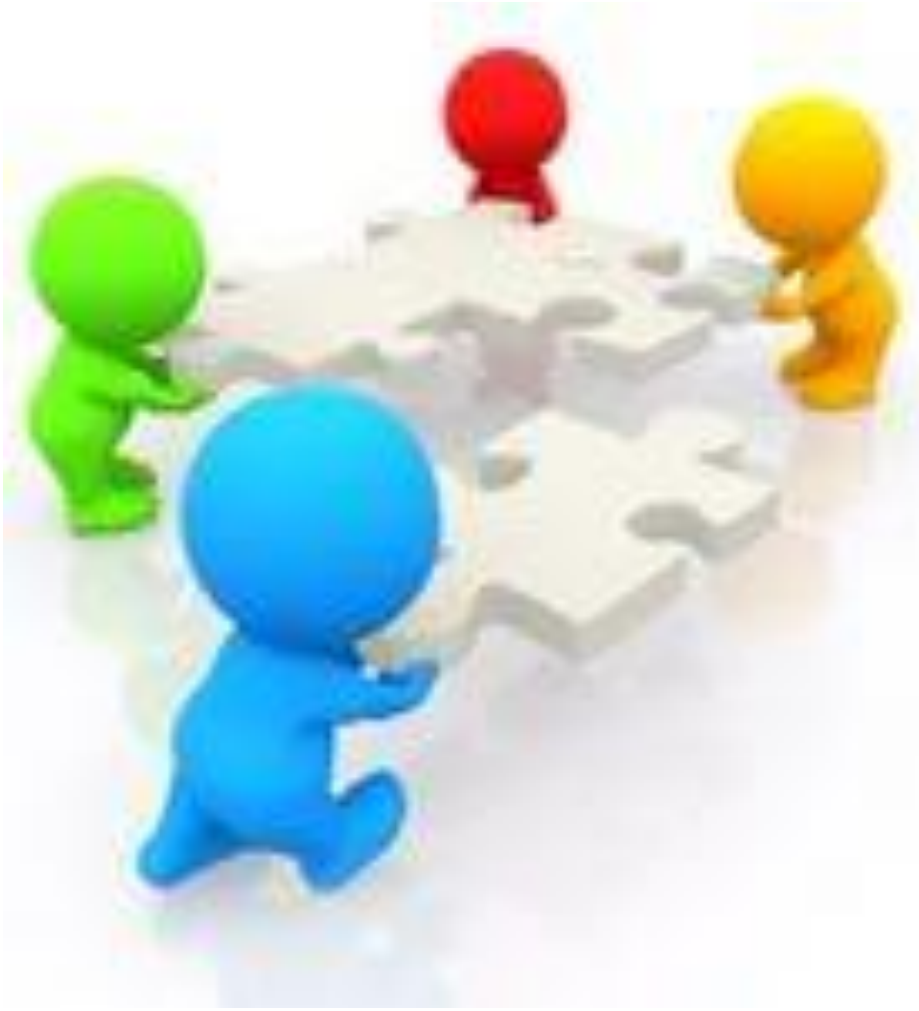

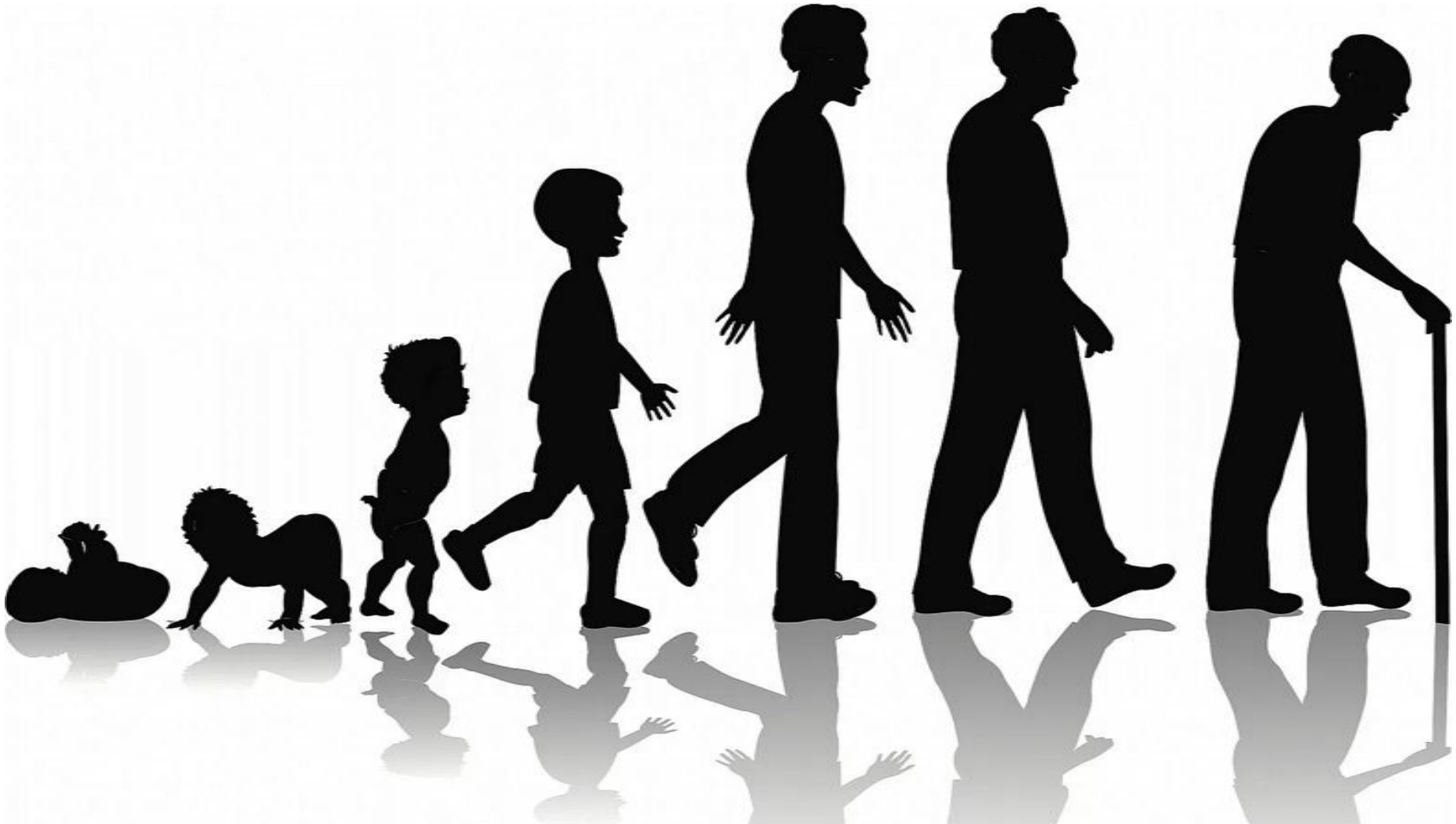

Что всегда увеличивается
и никогда не уменьшается?

Возраст.

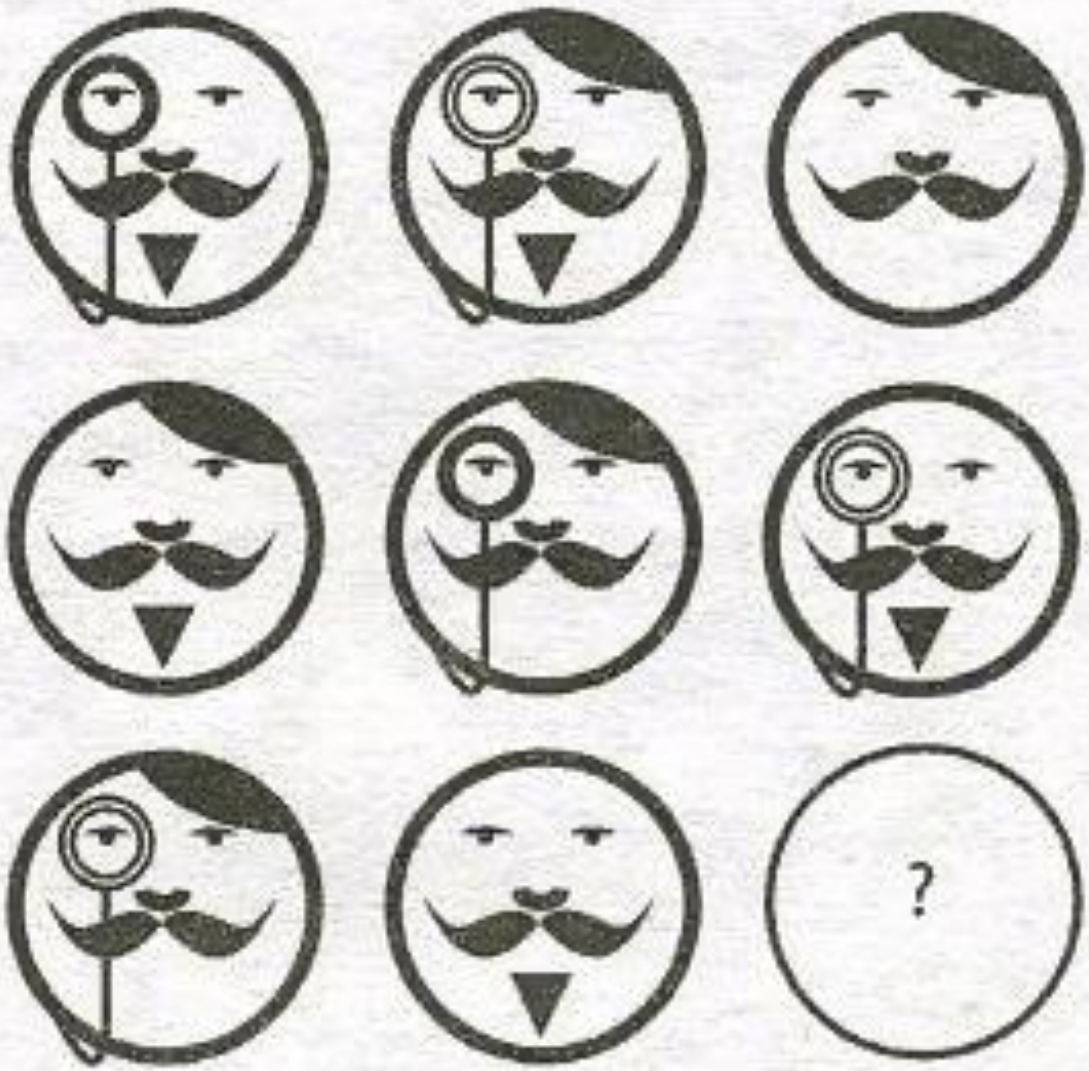

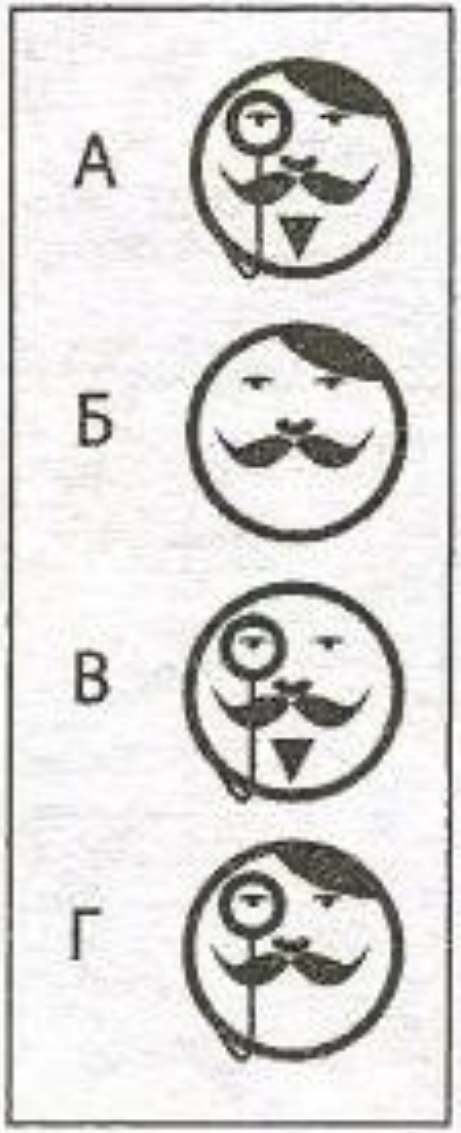

?

А
Б
В
Г

Портрет - А.
В каждом столбце и ряду есть один портрет с белым моноклем, один с черным и один без монокля.
В каждом столбце и ряду два портрета с волосами и один без волос.
В каждом столбце и ряду два портрета с бородкой и один без бороды.

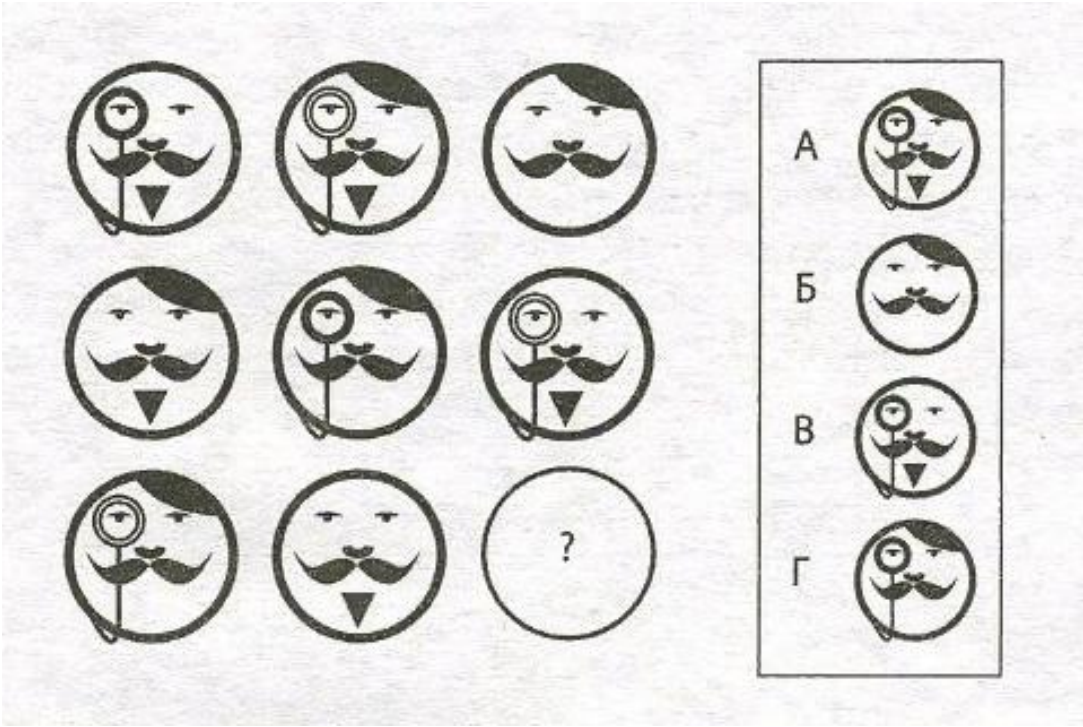

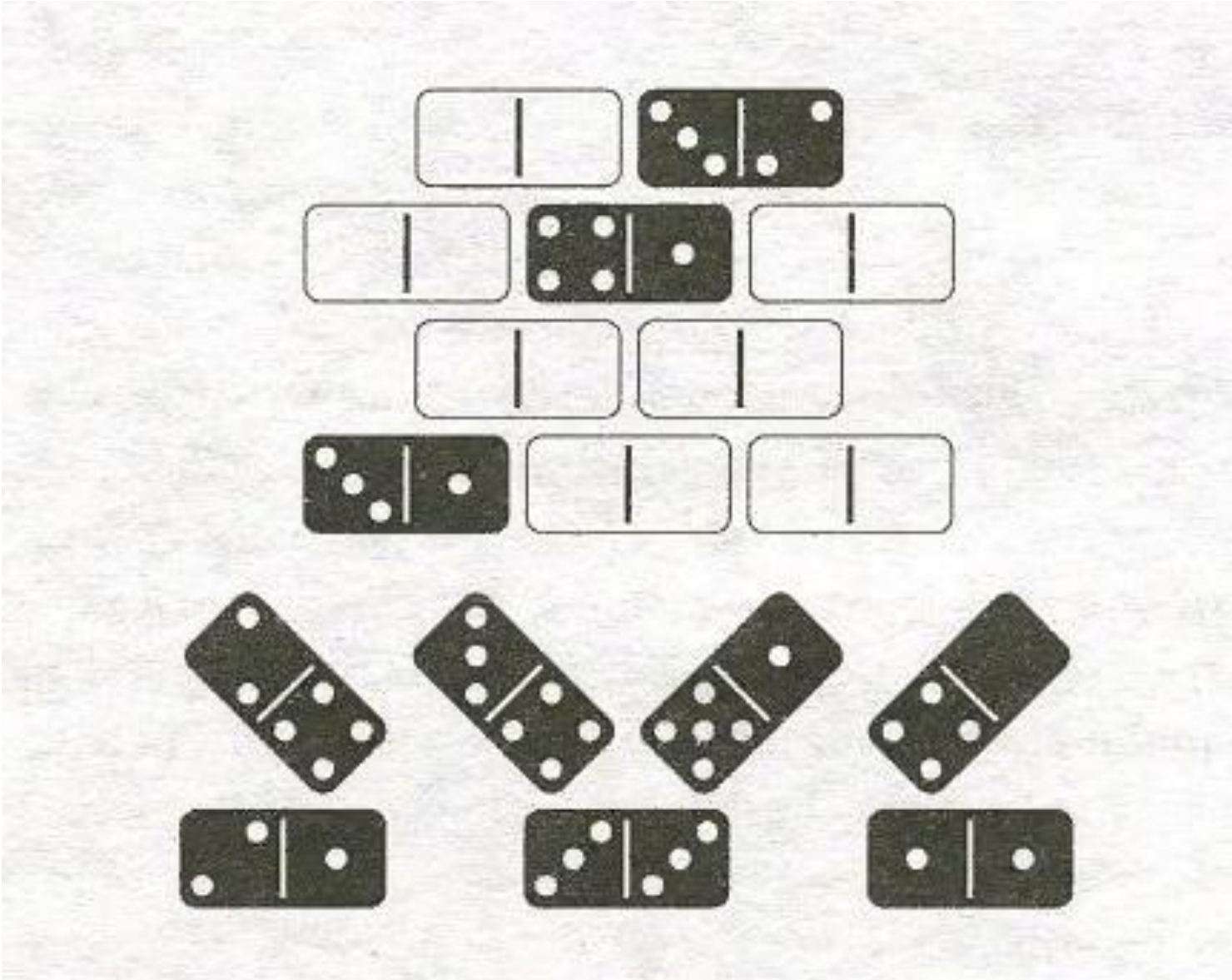

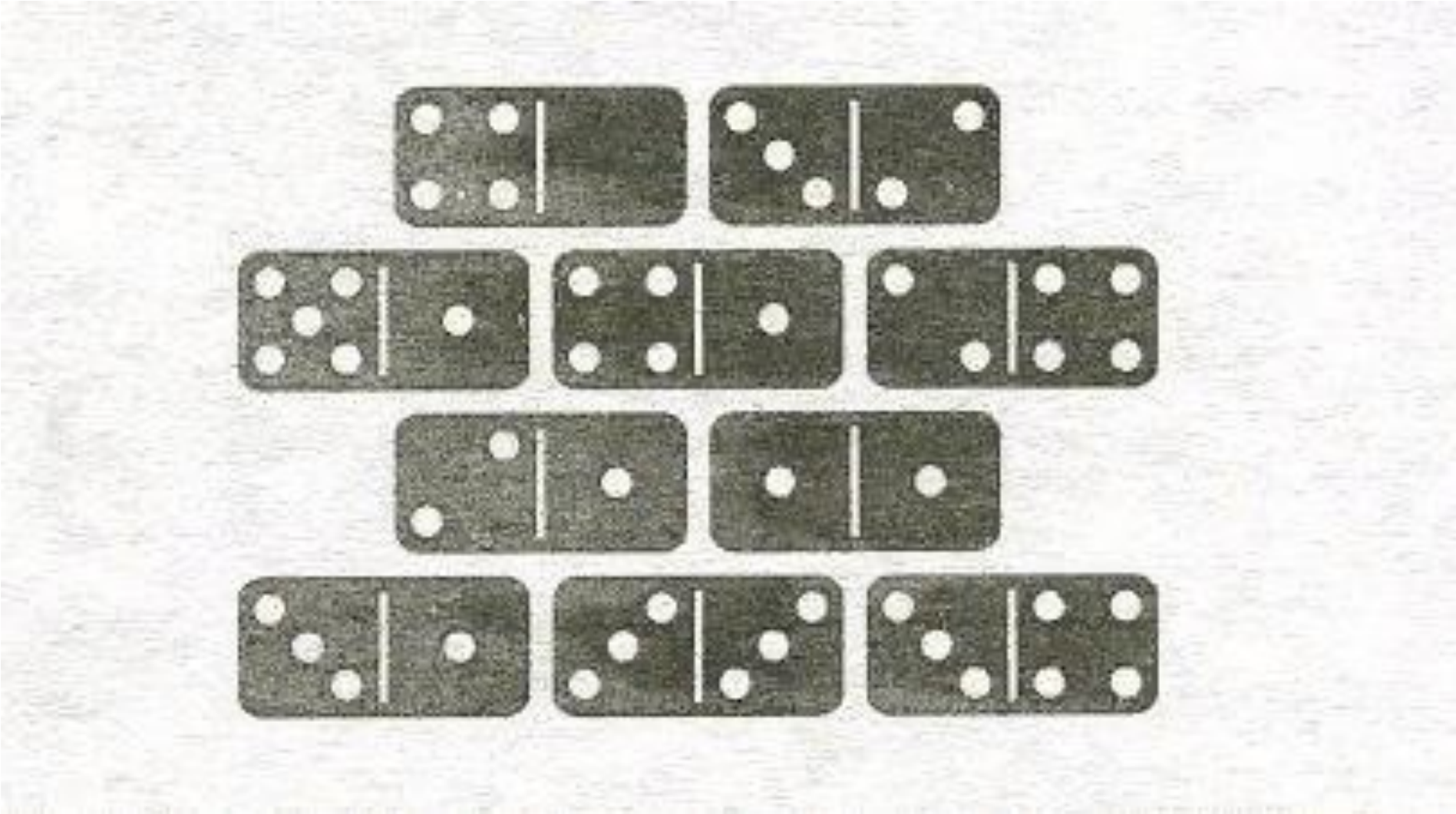

Расставьте в верхней части рисунка недостающие семь костяшек домино из нижнего рисунка. При этом в вертикальных линиях, состоящих из четырех чисел (а также в крайних вертикальных линиях, состоящих из двух чисел), должно находиться в сумме по восемь точек. Сумма точек во втором горизонтальном ряду должна составлять семнадцать, а в третьем горизонтальном ряду - пяти.

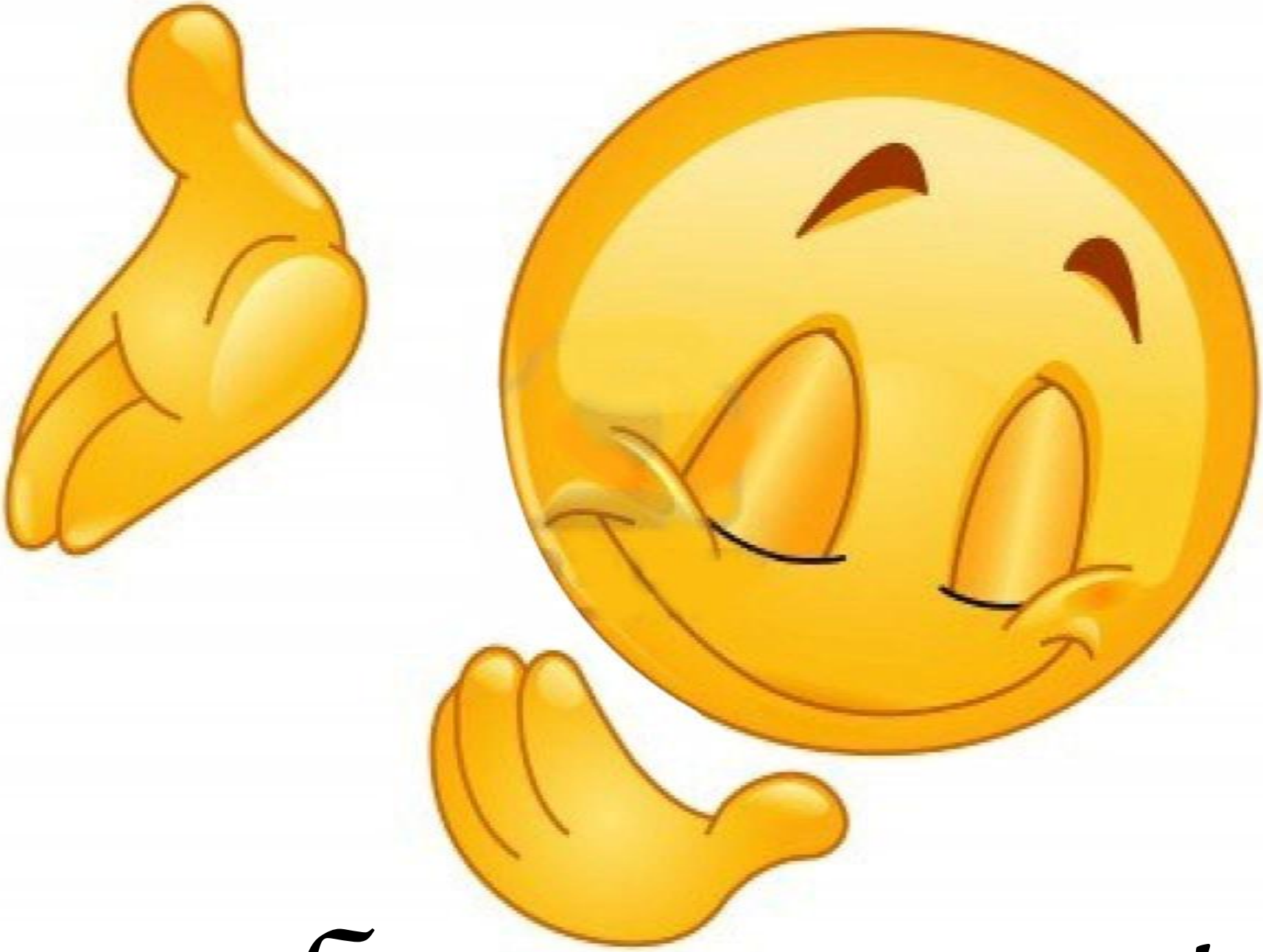

Расставьте в верхней части рисунка недостающие семь костяшек домино из нижнего рисунка. При этом в вертикальных линиях, состоящих из четырех чисел (а также в крайних вертикальных линиях, состоящих из двух чисел), должно находиться в сумме по восемь точек. Сумма точек во втором горизонтальном ряду должна составлять семнадцать, а в третьем горизонтальном ряду - пяти.

спасибо за внимание!